NOMBRE:_____

FECHA:_____

Rodea con un círculo la **torre blanca** 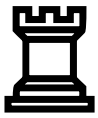 y los **peones negros** 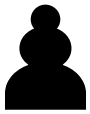

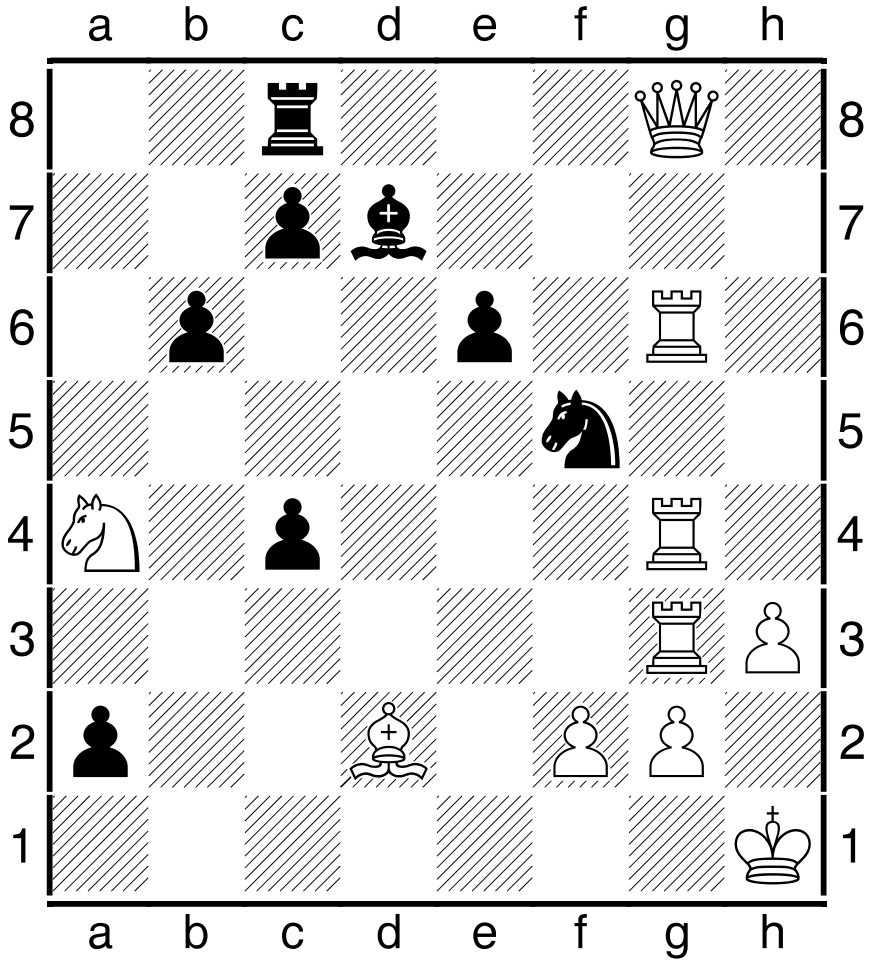

TABLERO 1

¿Cuántas **torres blancas** hay en total? _____

¿Cuántos **peones negros** hay en total? _____

NOMBRE:_____

FECHA:_____

Rodea con un círculo el **alfil blanco** 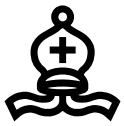 y la **torre negra** 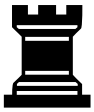

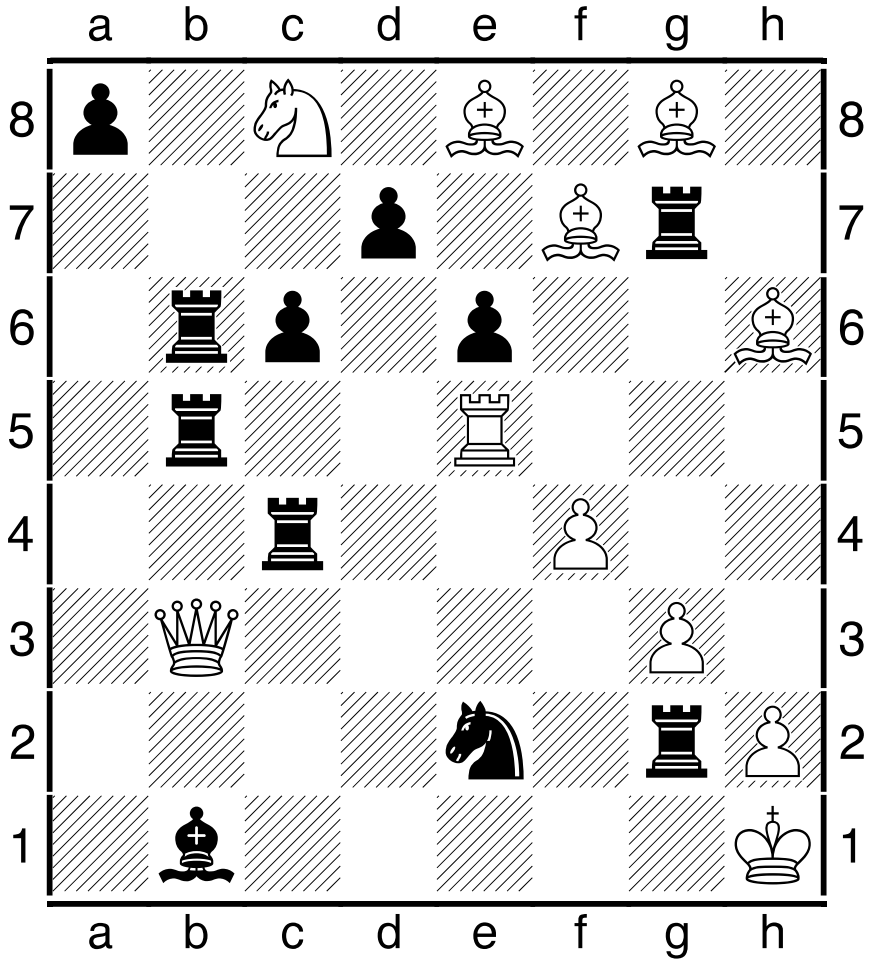

TABLERO 2

¿Cuántos **alfiles blancos** hay en total? _____

¿Cuántas **torres negras** hay en total? _____

NOMBRE:_____

FECHA:_____

Rodea con un círculo el **caballo blanco** 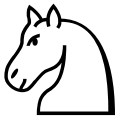 y el **rey blanco** 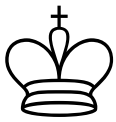

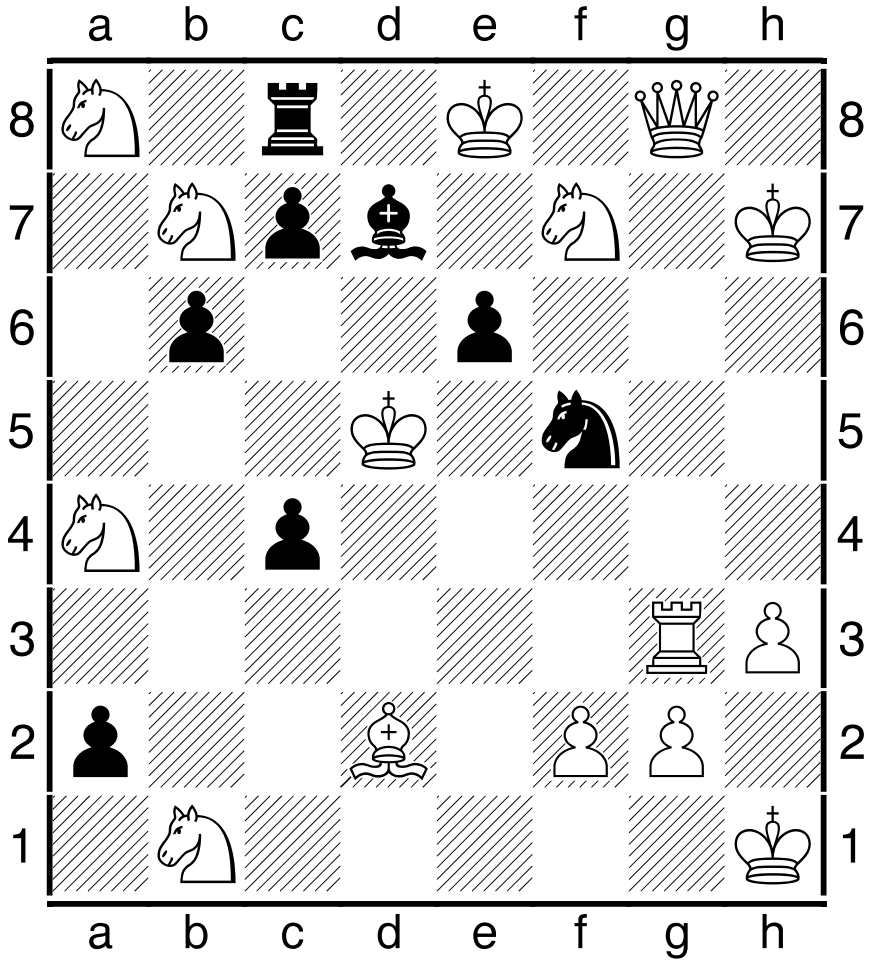

TABLERO 3

¿Cuántas **caballos blancos** hay en total? _____

¿Cuántos **reyes blancos** hay en total? _____

Ejercicio 9

NOMBRE:_____

FECHA:_____

Rodea con un círculo la **reina blanca** 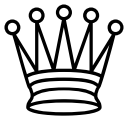 y el **caballo negro** 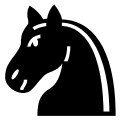

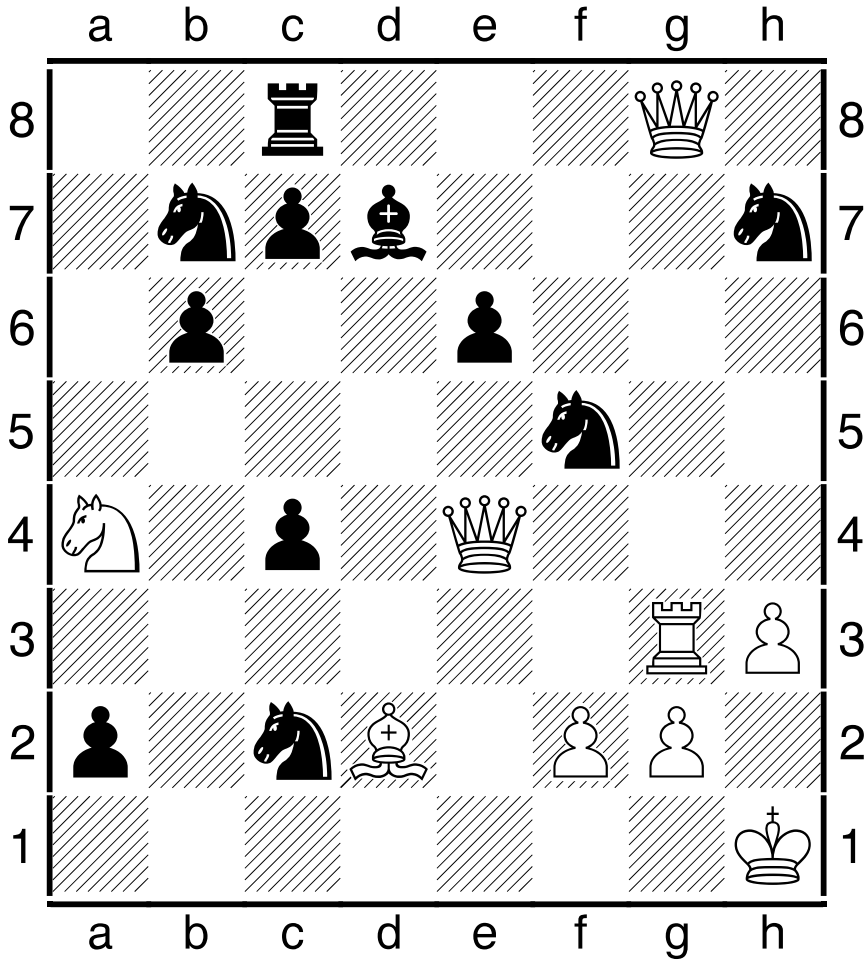

TABLERO 4

¿Cuántas **reinas blancas** hay en total? _____

¿Cuántos **caballos negros** hay en total? _____