NOMBRE:_____

FECHA:_____

Rodea con un círculo la **torre blanca** 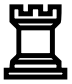 y los **peones negros** 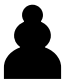

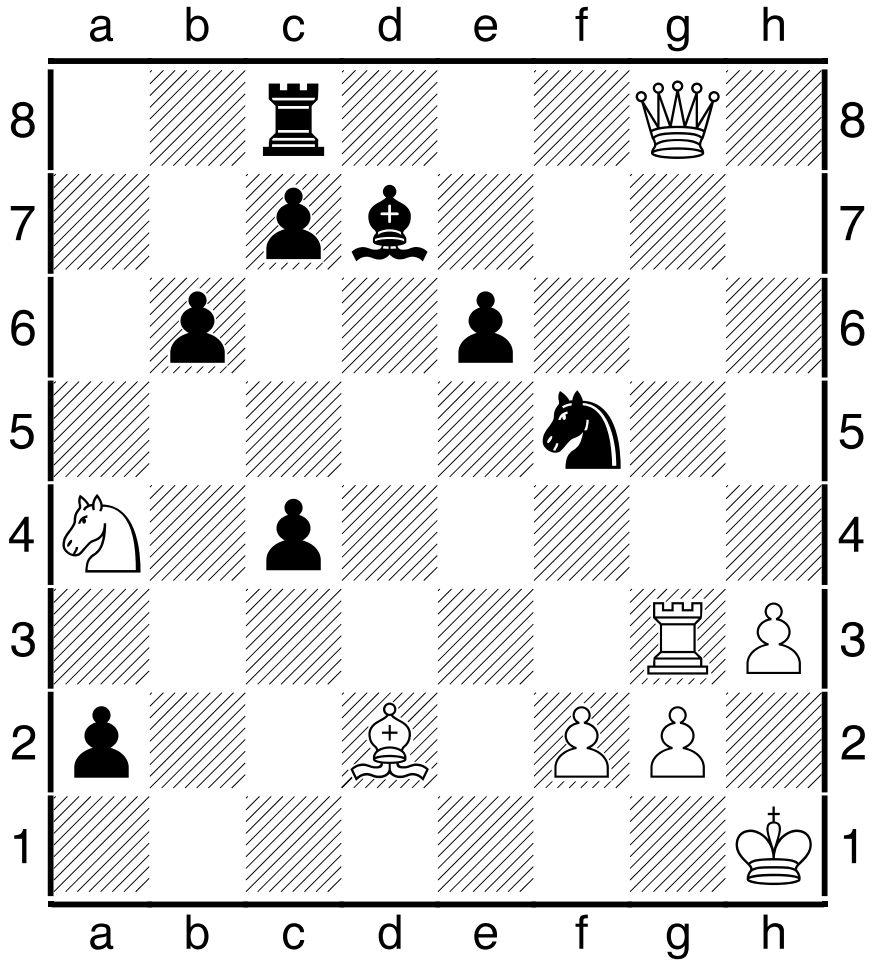

TABLERO 1

¿Cuántas **torres** hay en total? (entre blancas y negras) _____

¿Cuántos **peones** hay en total? (entre blancos y negros) _____

NOMBRE:_____

FECHA:_____

Rodea con un círculo el **alfil blanco** 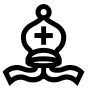 y la **torre negra** 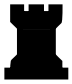

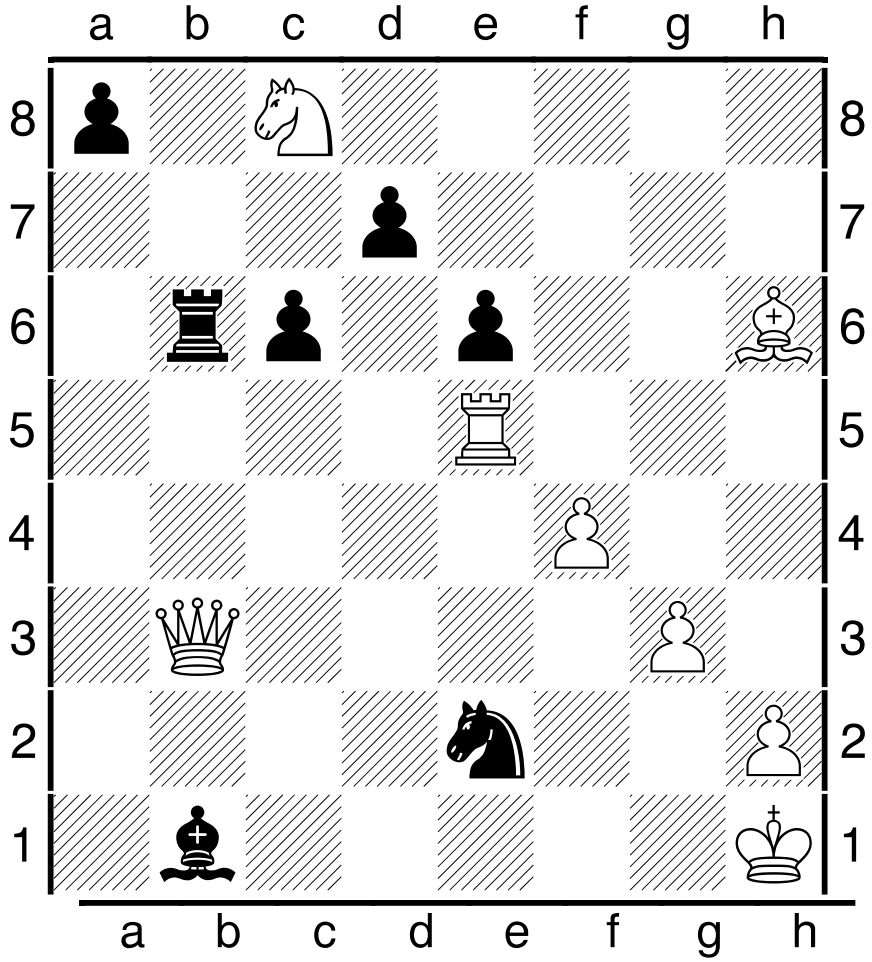

TABLERO 2

¿Cuántos **alfiles** hay en total? (entre blancos y negros)

¿Cuántas **torres** hay en total? (entre blancos y negros)

NOMBRE:_____

FECHA:_____

Rodea con un círculo el **caballo blanco** 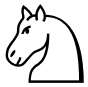 y el **rey blanco** 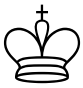

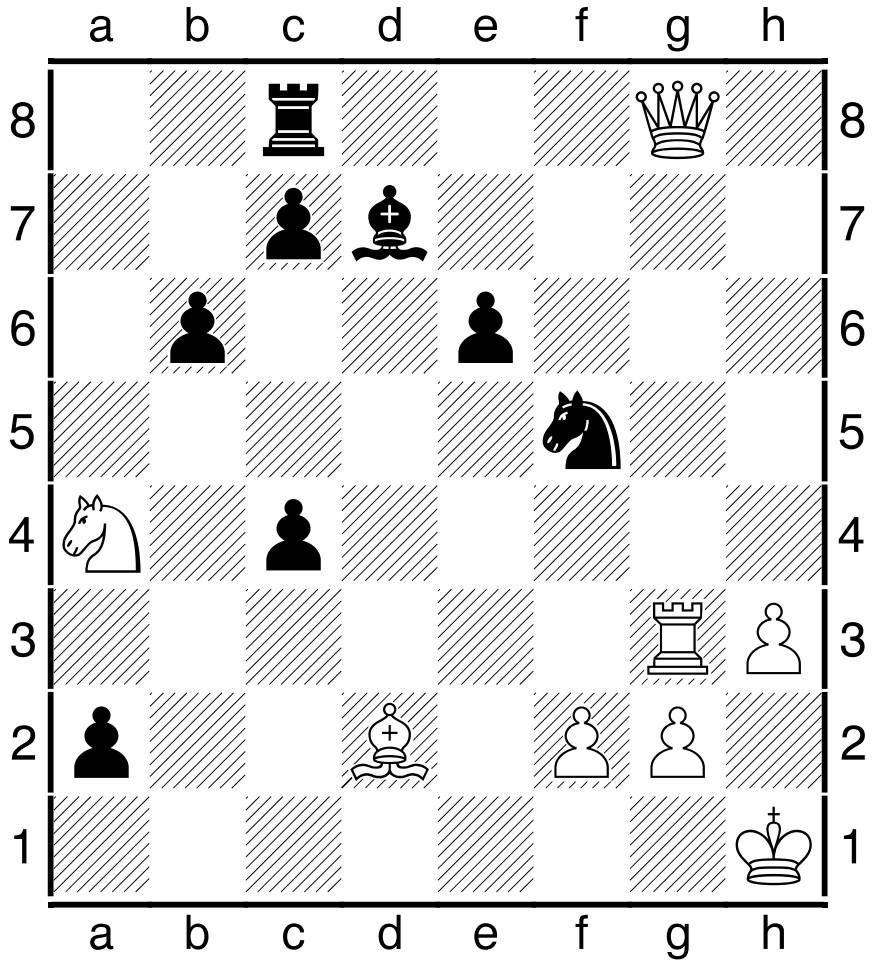

TABLERO 3

¿Cuántas **caballos** hay en total?(entre blancos y negros) _____

¿Cuántos **reyes** hay en total? (entre blancos y negros) _____

NOMBRE:_____

FECHA:_____

Rodea con un círculo la **reina blanca** 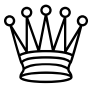 y el **caballo negro** 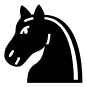

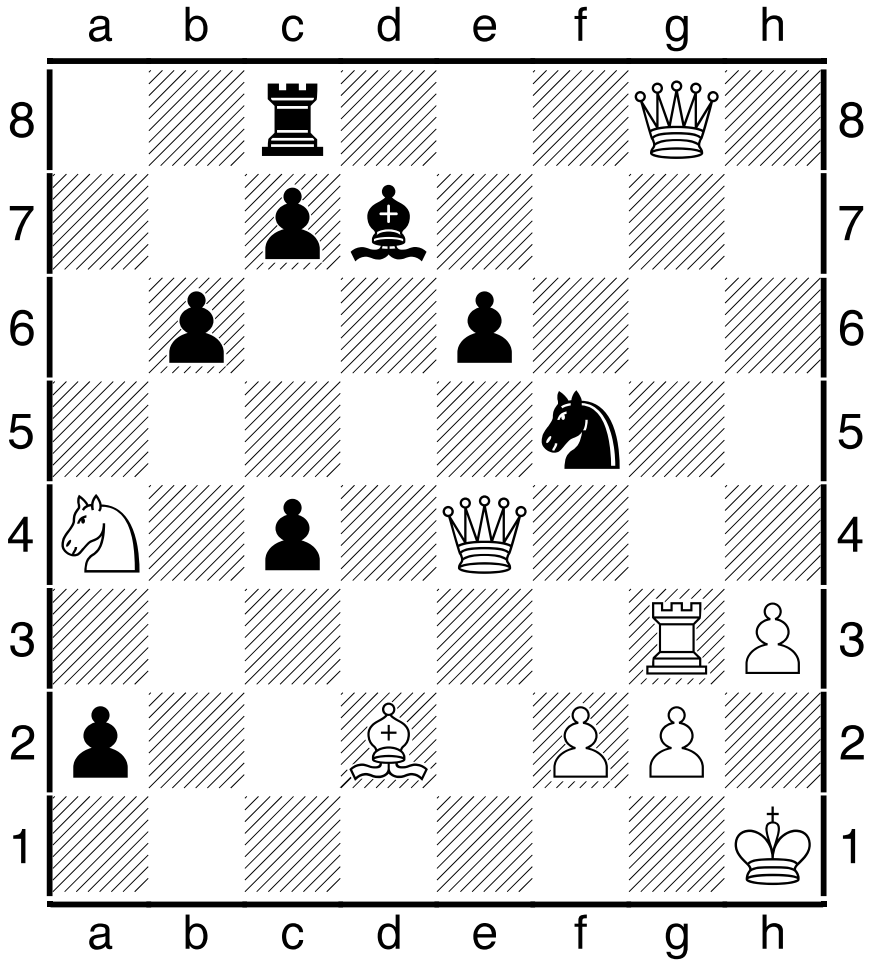

TABLERO 4

¿Cuántas **reinas** hay en total?(entre blancas y negras) _____

¿Cuántos **caballos** hay en total? (entre blancos y negros) _____