NOMBRE:_____

FECHA:_____

1. Rodea con un círculo el **alfil blanco** 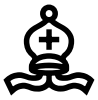

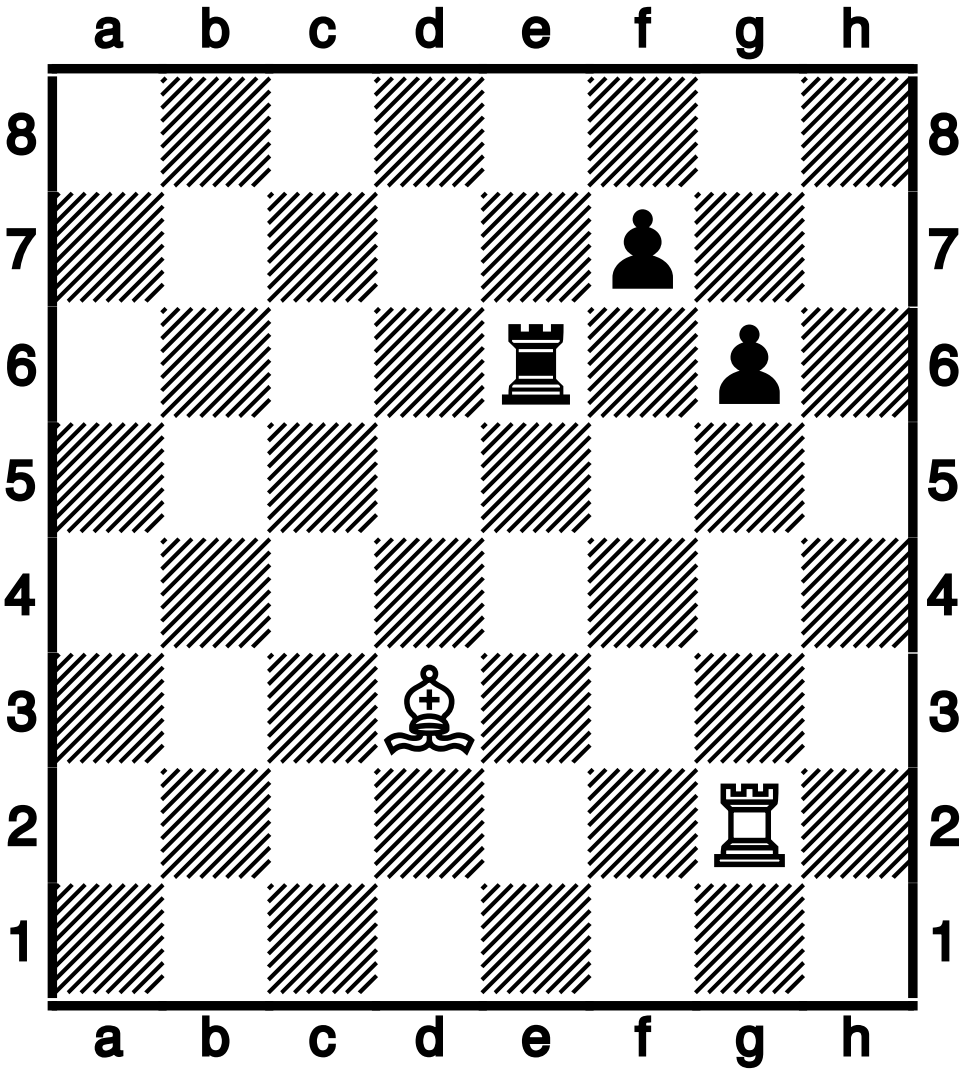

2. Señala con flechas las **DIAGONALES** por donde pasa el **alfil blanco**
3. Escribe en que posición se encuentra el **alfil blanco** (coordenadas) _____

TABLERO 1

NOMBRE:_____

FECHA:_____

1. Rodea con un círculo el **alfil blanco** 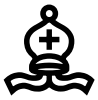

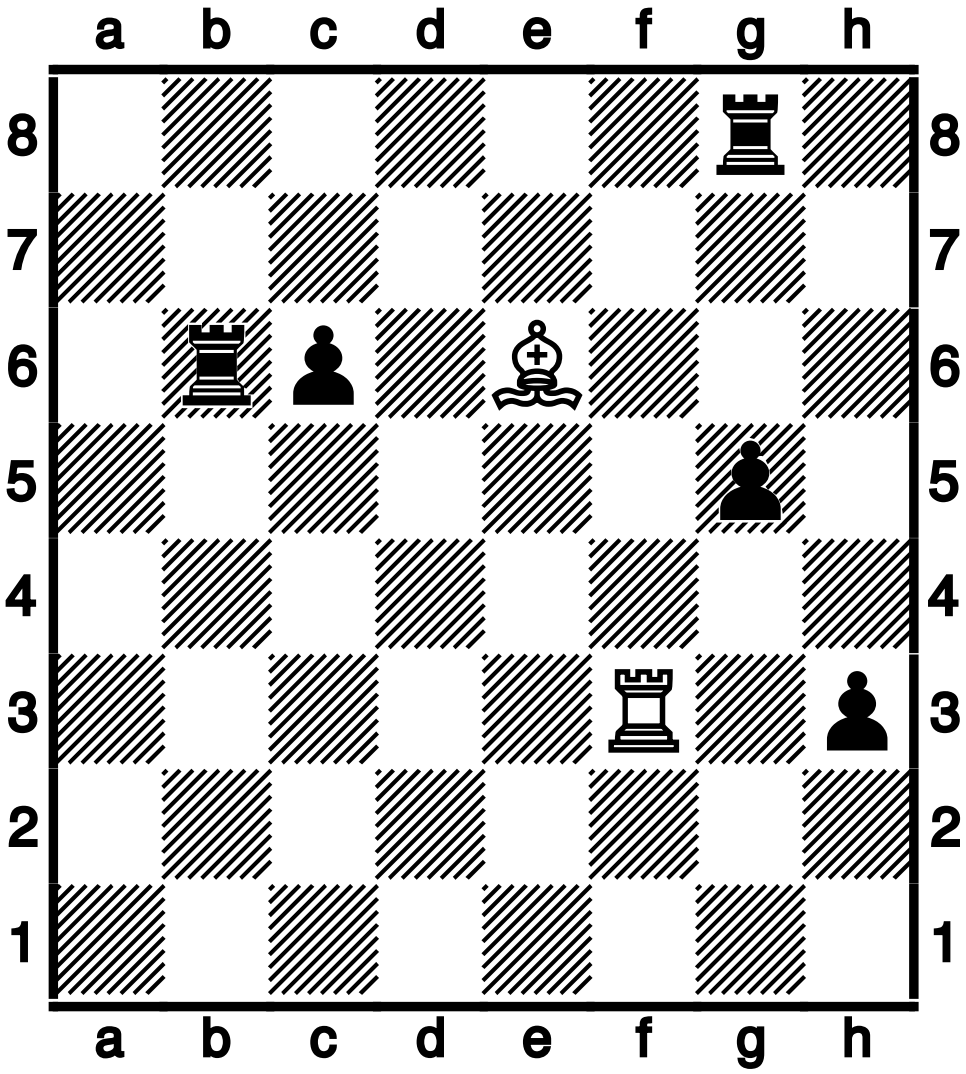

2. Señala con flechas las **DIAGONALES** por donde pasa el **alfil blanco**
3. Escribe en que posición se encuentra el **alfil blanco** (coordenadas) _____

TABLERO 2

NOMBRE:_____

FECHA:_____

1. Rodea con un círculo el **alfil blanco** 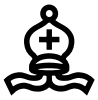

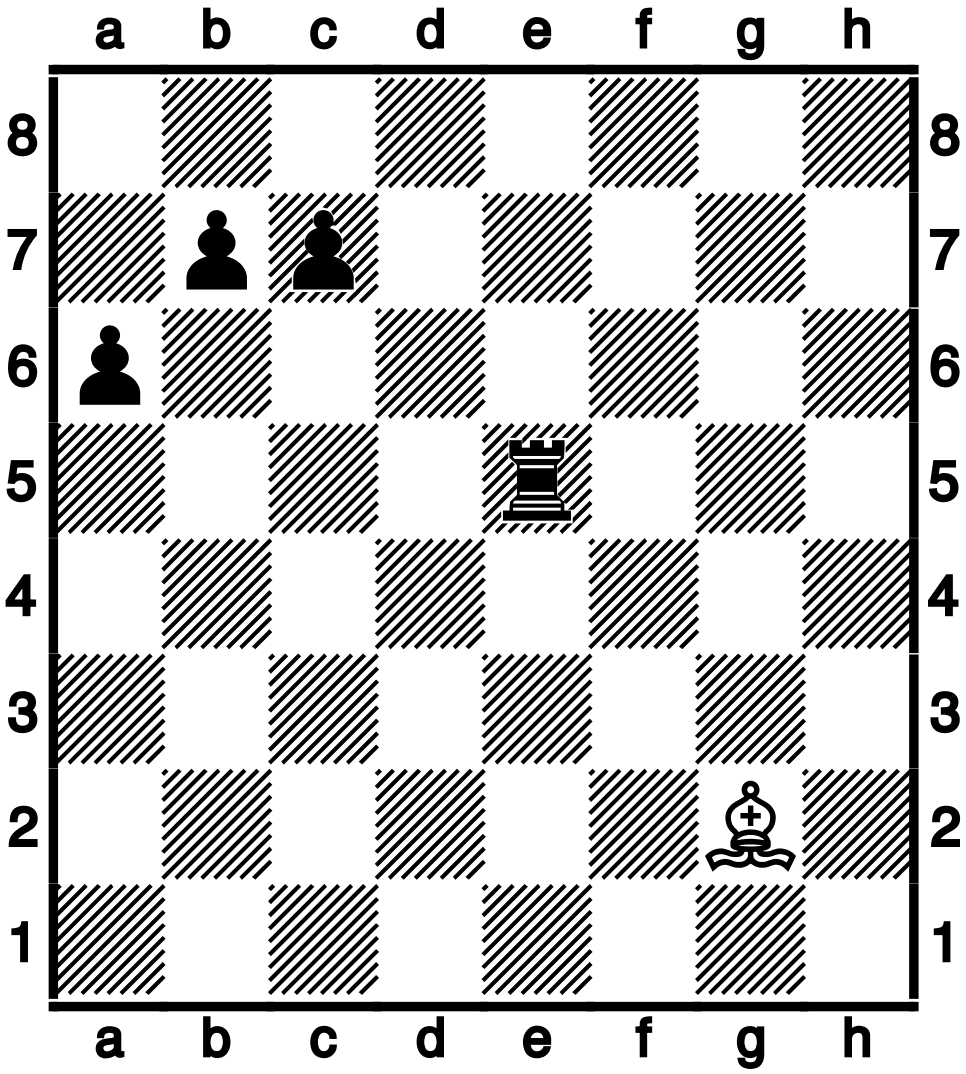

2. Señala con flechas las **DIAGONALES** por donde pasa el **alfil blanco**
3. Escribe en que posición se encuentra el **alfil blanco** (coordenadas) _____

TABLERO 3

Ejercicio 16

NOMBRE:_____

FECHA:_____

1. Rodea con un círculo el **alfil blanco** 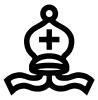

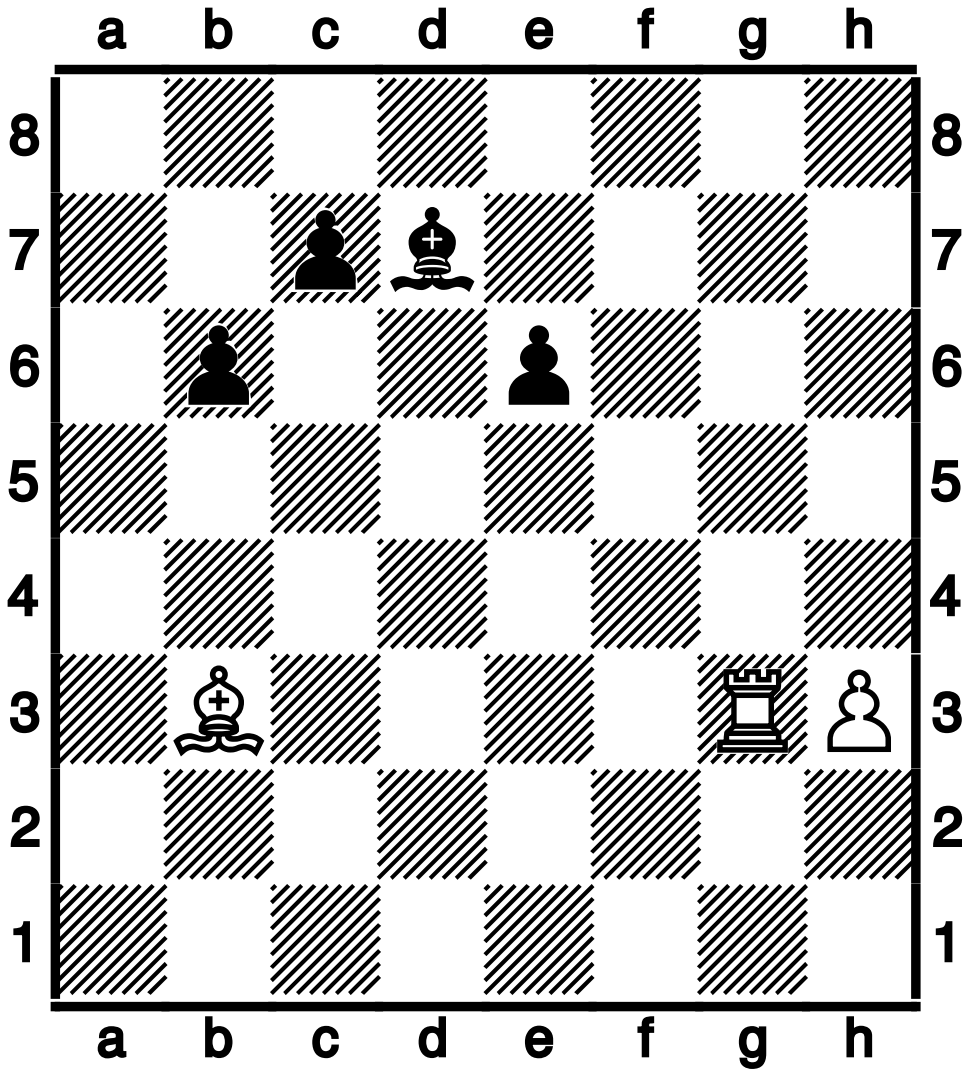

2. Señala con flechas las **DIAGONALES** por donde pasa el **alfil blanco**
3. Escribe en que posición se encuentra el **alfil blanco** (coordenadas) _____

TABLERO 4