NOMBRE:_____

FECHA _____

1. Rodea con un círculo el **alfil blanco** 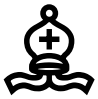

2. Une con una flecha (diagonal) el alfil 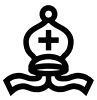 del tablero con el peón 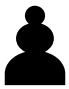

TABLERO 1

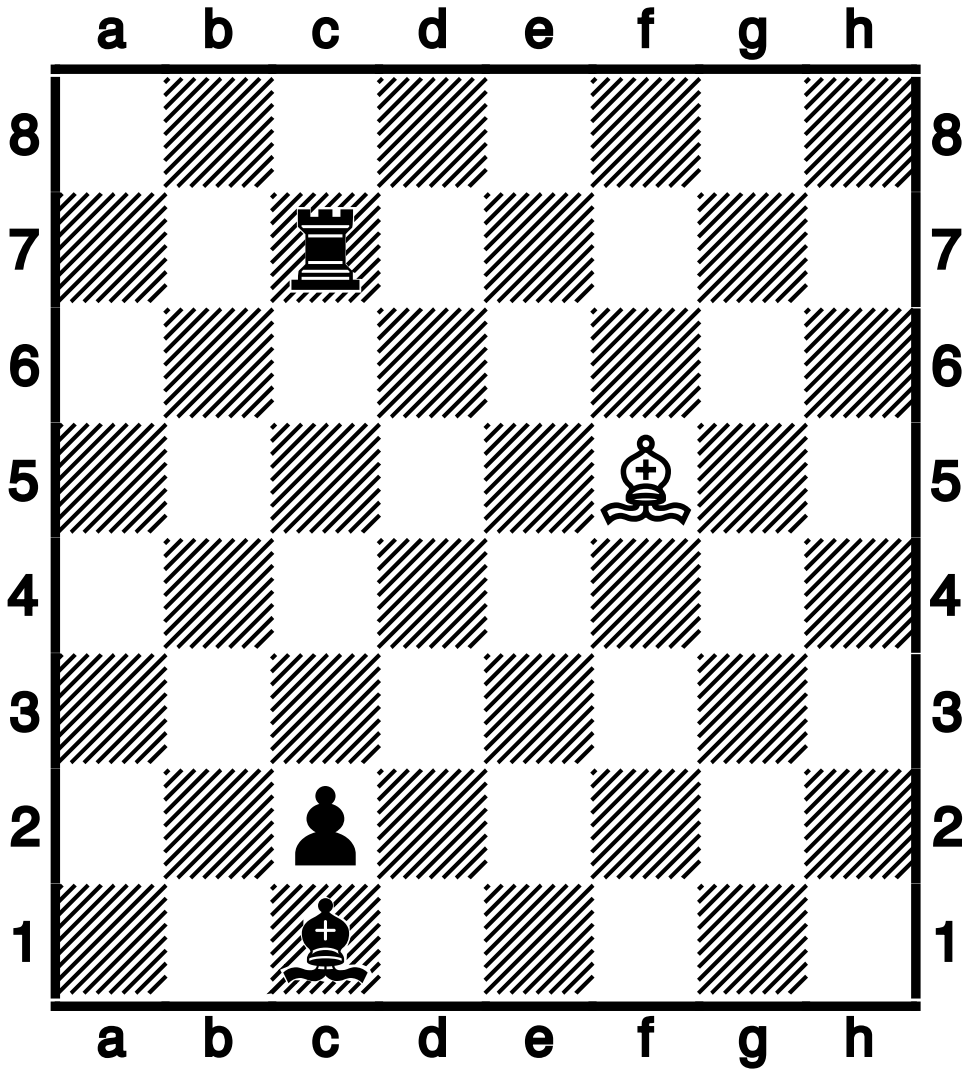

NOMBRE:_____

FECHA _____

1. Rodea con un círculo el **alfil blanco** 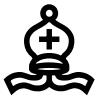

2. Une con una flecha (diagonal) el alfil 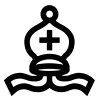 del tablero con el peón 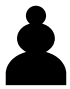

TABLERO 2

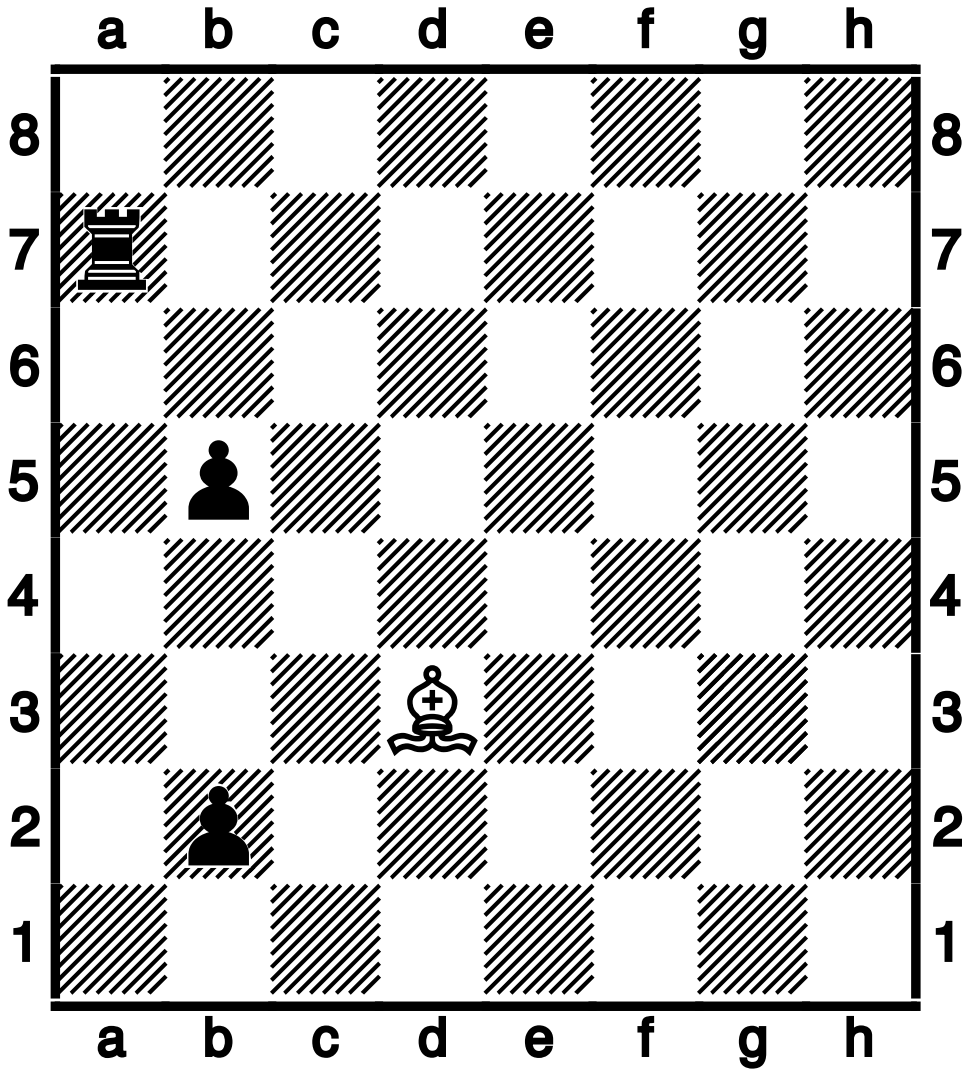

NOMBRE:_____

FECHA _____

1. Rodea con un círculo el **alfil blanco** 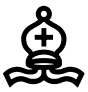

2. Une con una flecha (diagonal) el alfil 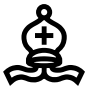 del tablero con el peón 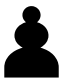 y con la reina 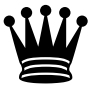

TABLERO 3

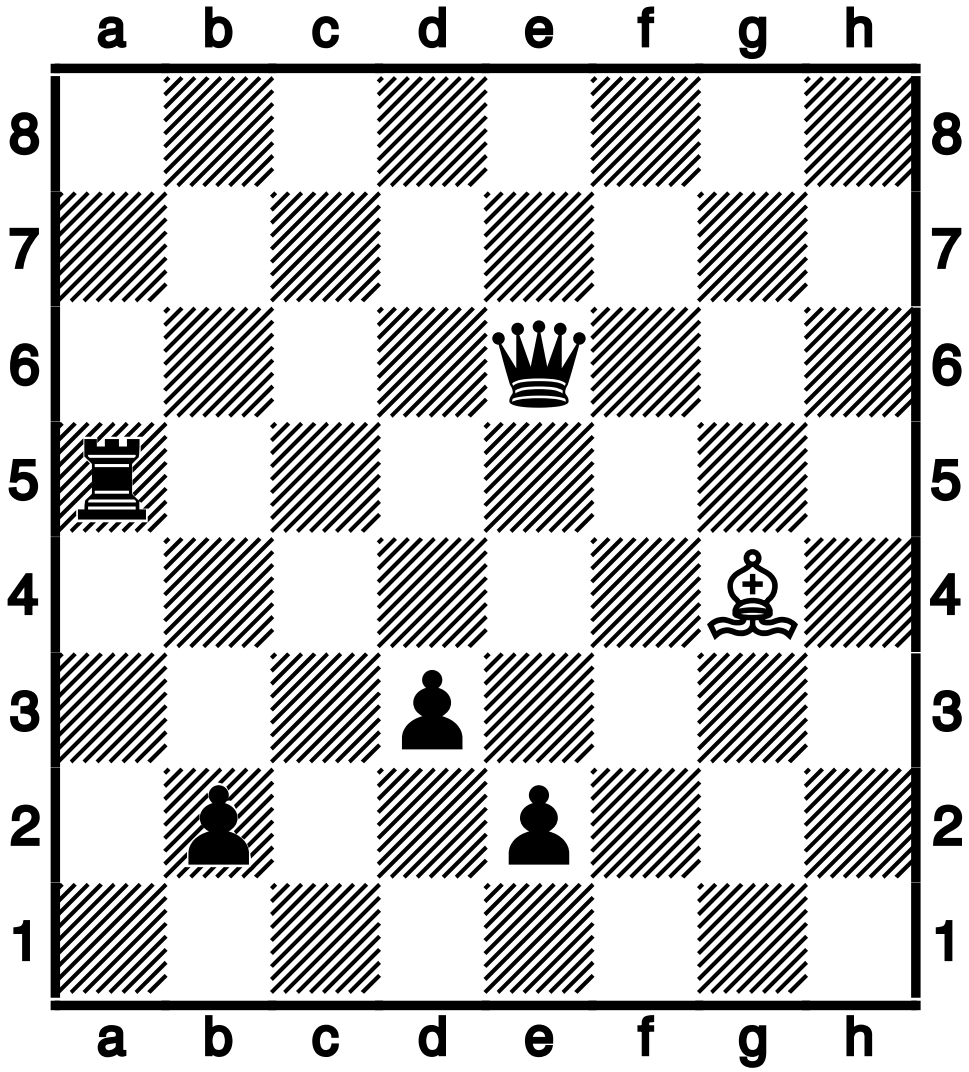

NOMBRE:_____

FECHA _____

1. Rodea con un círculo el **alfil blanco** 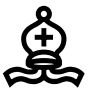

2. Une con una flecha (diagonal) el alfil 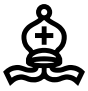 del tablero con el peón 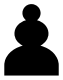 y con la reina 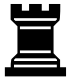

TABLERO 4

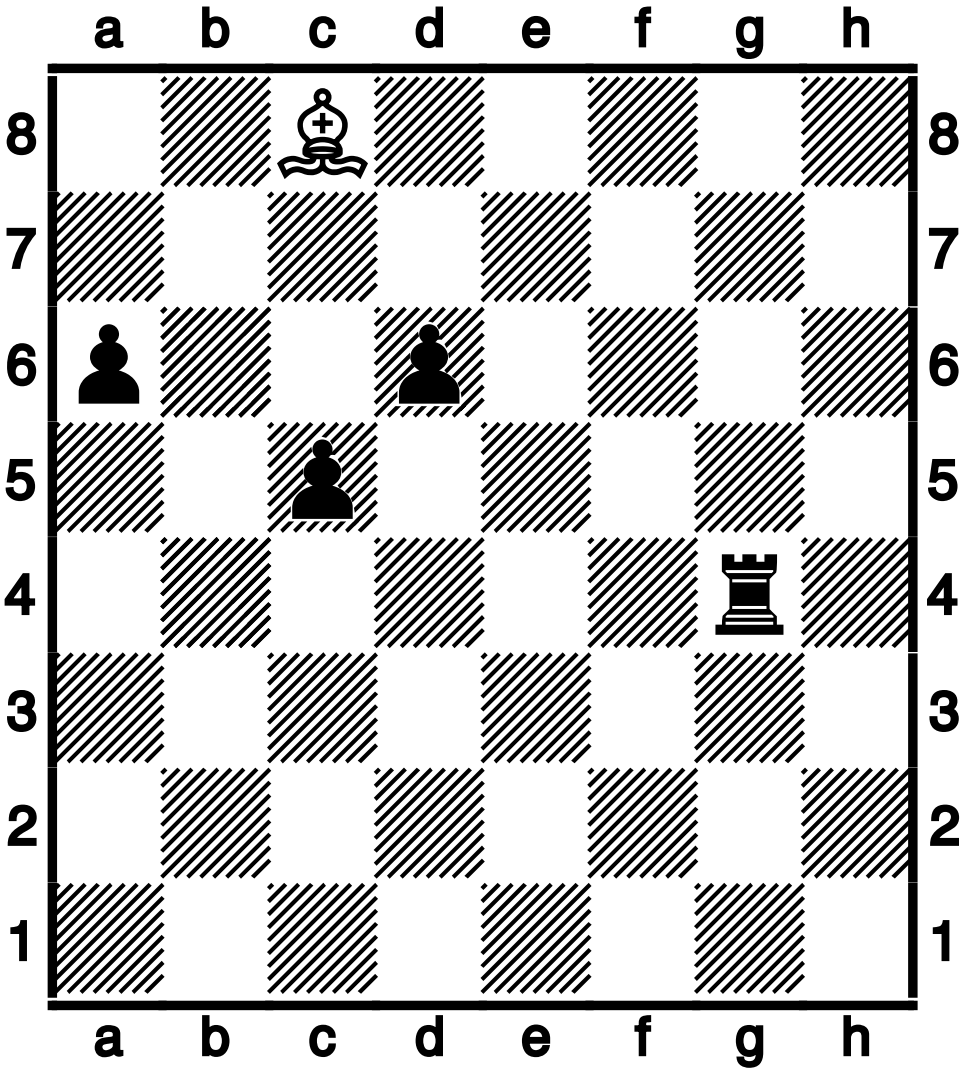