NOMBRE:_____

FECHA _____

1.

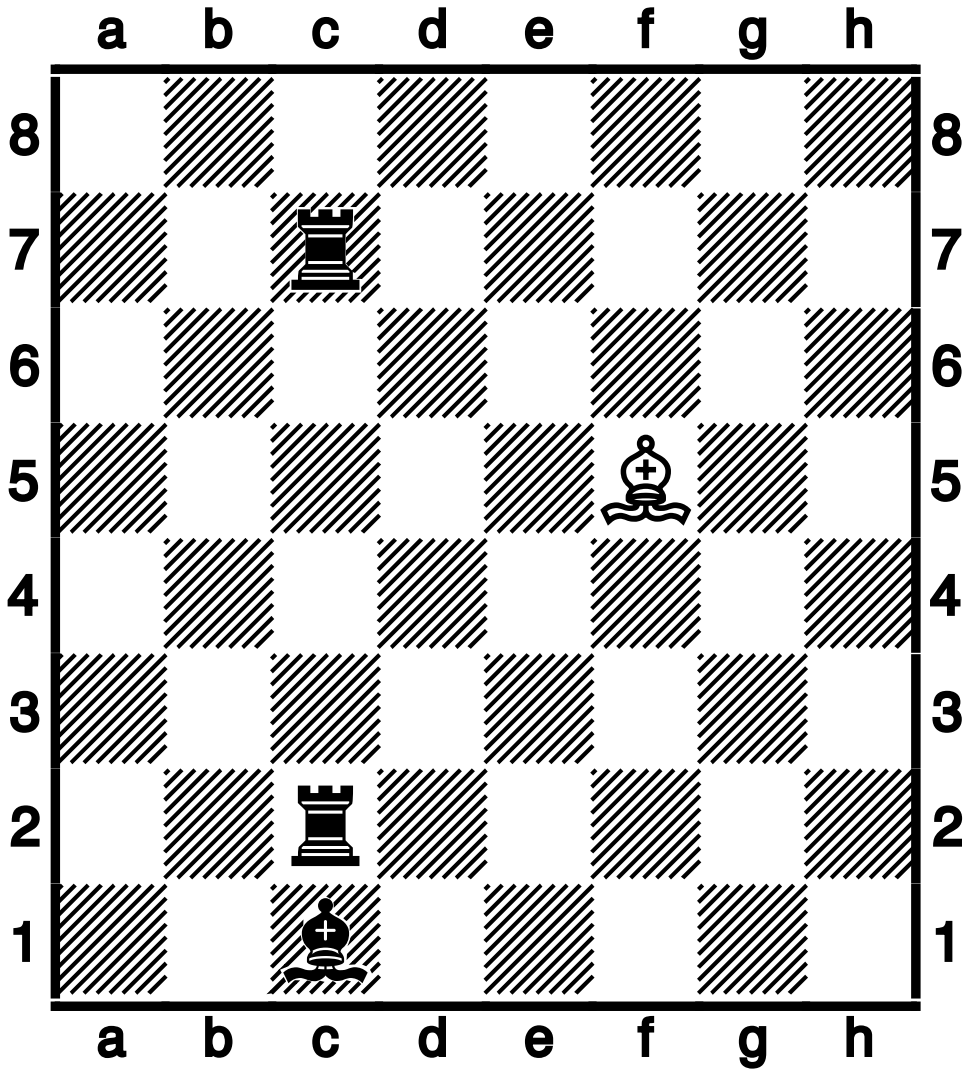

Rodea con un círculo el **alfil blanco**.
2. Señala con flechas por que **DIAGONALES** puede moverse el **alfil blanco**.
3. Rodea con un círculo las piezas que **captura** a su paso.

TABLERO 1

NOMBRE:_____

FECHA _____

1.

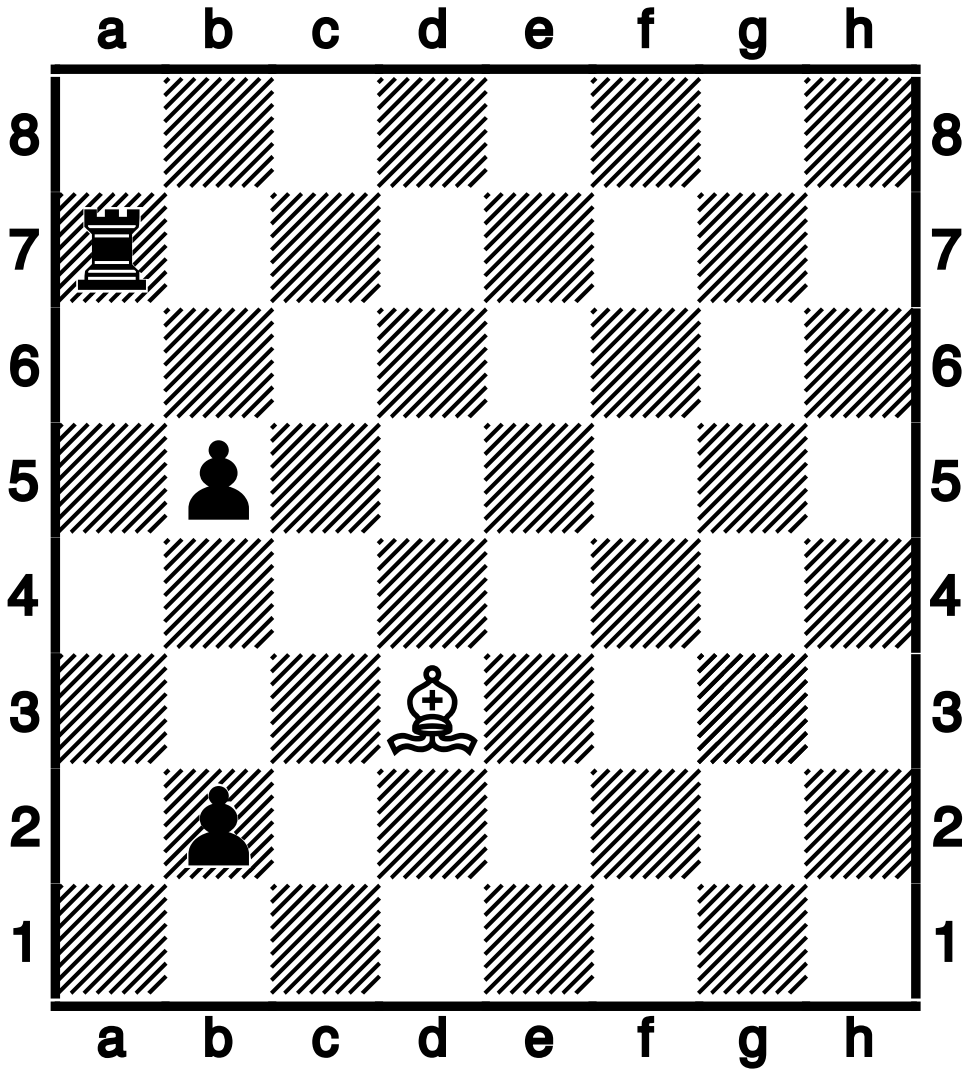

Rodea con un círculo el **alfil blanco**.
2. Señala con flechas por que **DIAGONALES** puede moverse el **alfil blanco**.
3. Rodea con un círculo las piezas que **captura** a su paso.

TABLERO 2

NOMBRE:_____

FECHA _____

1.

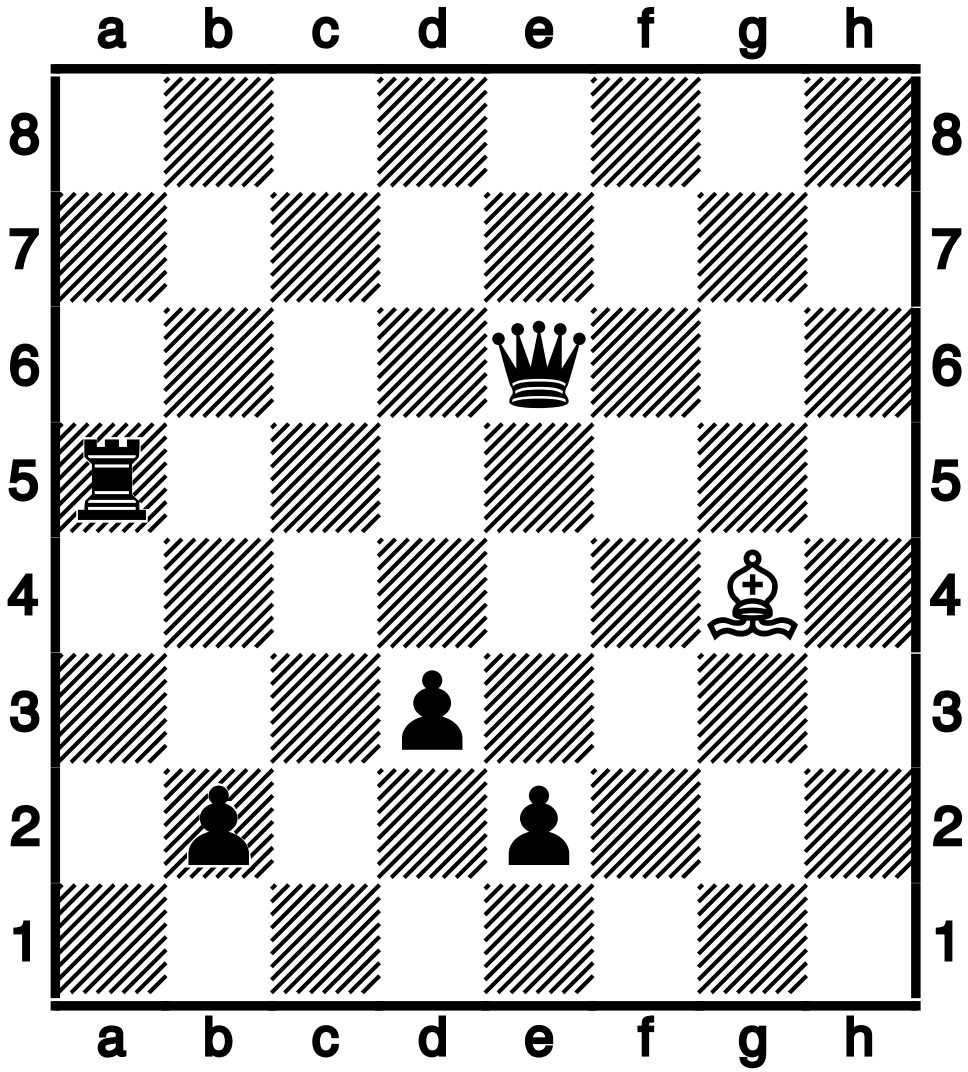

Rodea con un círculo el **alfil blanco**.
2. Señala con flechas por que **DIAGONALES** puede moverse el **alfil blanco**.
3. Rodea con un círculo las piezas que **captura** a su paso.

TABLERO 3

NOMBRE:_____

FECHA _____

1.

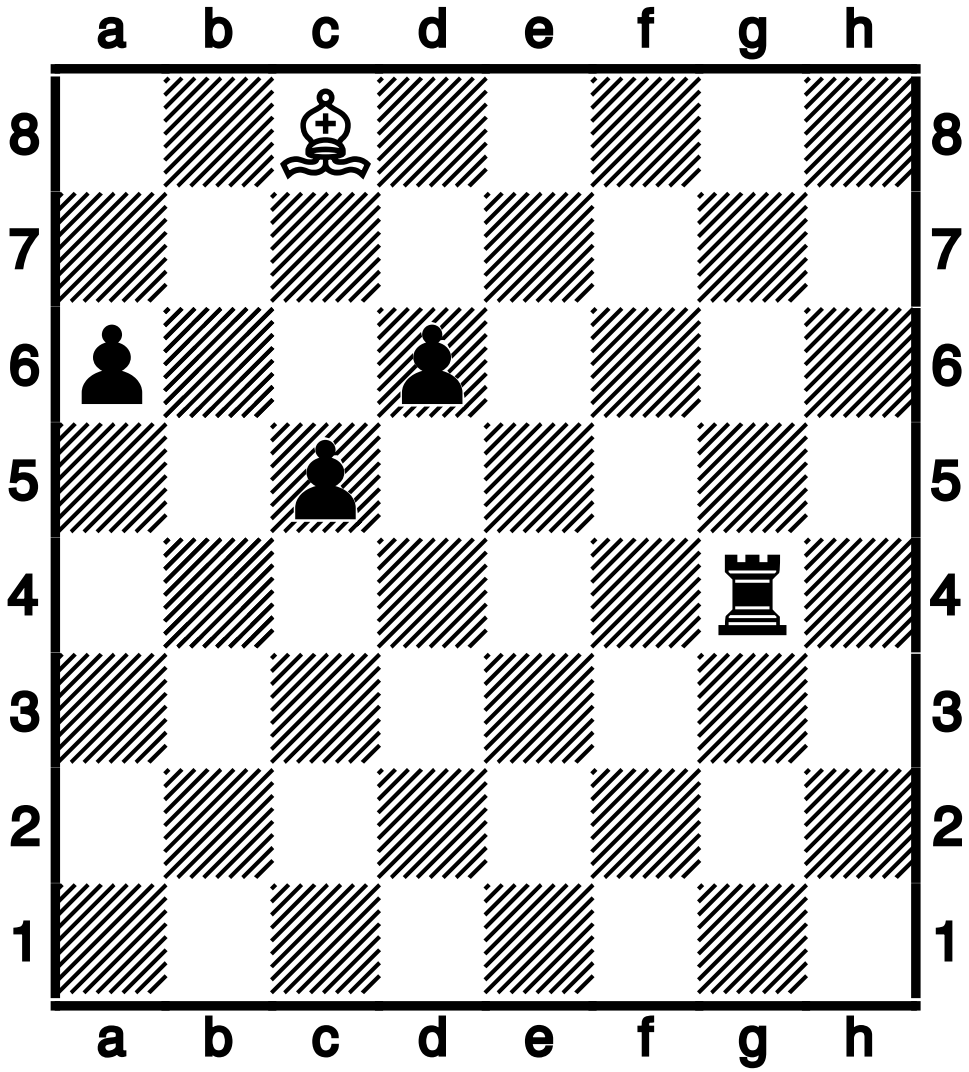

Rodea con un círculo el **alfil blanco**.
2. Señala con flechas por que **DIAGONALES** puede moverse el **alfil blanco**.
3. Rodea con un círculo las piezas que **captura** a su paso.

TABLERO 4