Ejercicio 14

NOMBRE:_____

FECHA:_____

1. Rodea con un círculo el **alfil blanco** 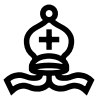

2. Señala con flechas por que **DIAGONALES** puede moverse el **alfil blanco**.

TABLERO 1

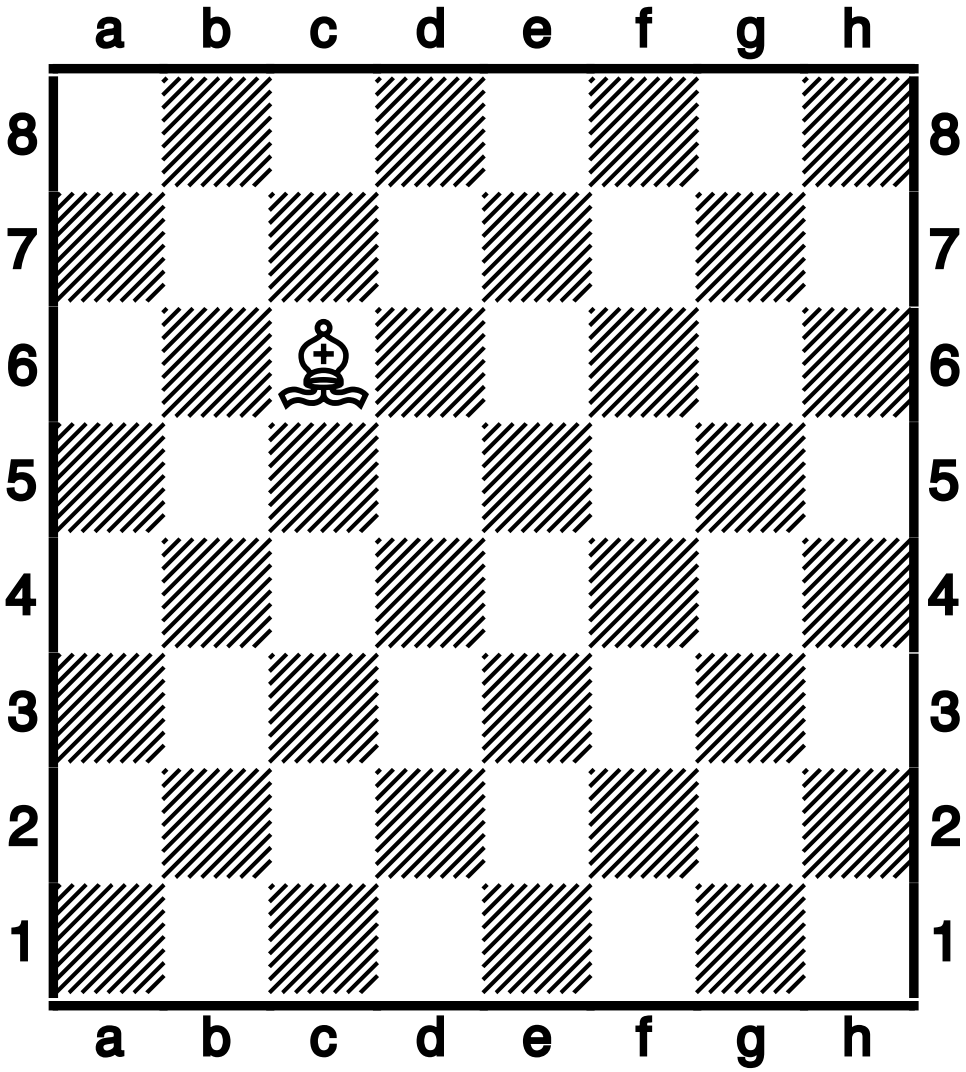

NOMBRE:_____

FECHA:_____

1. Rodea con un círculo el **alfil blanco** 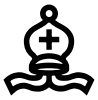

2. Señala con flechas por que **DIAGONALES** puede moverse el **alfil blanco**.

TABLERO 2

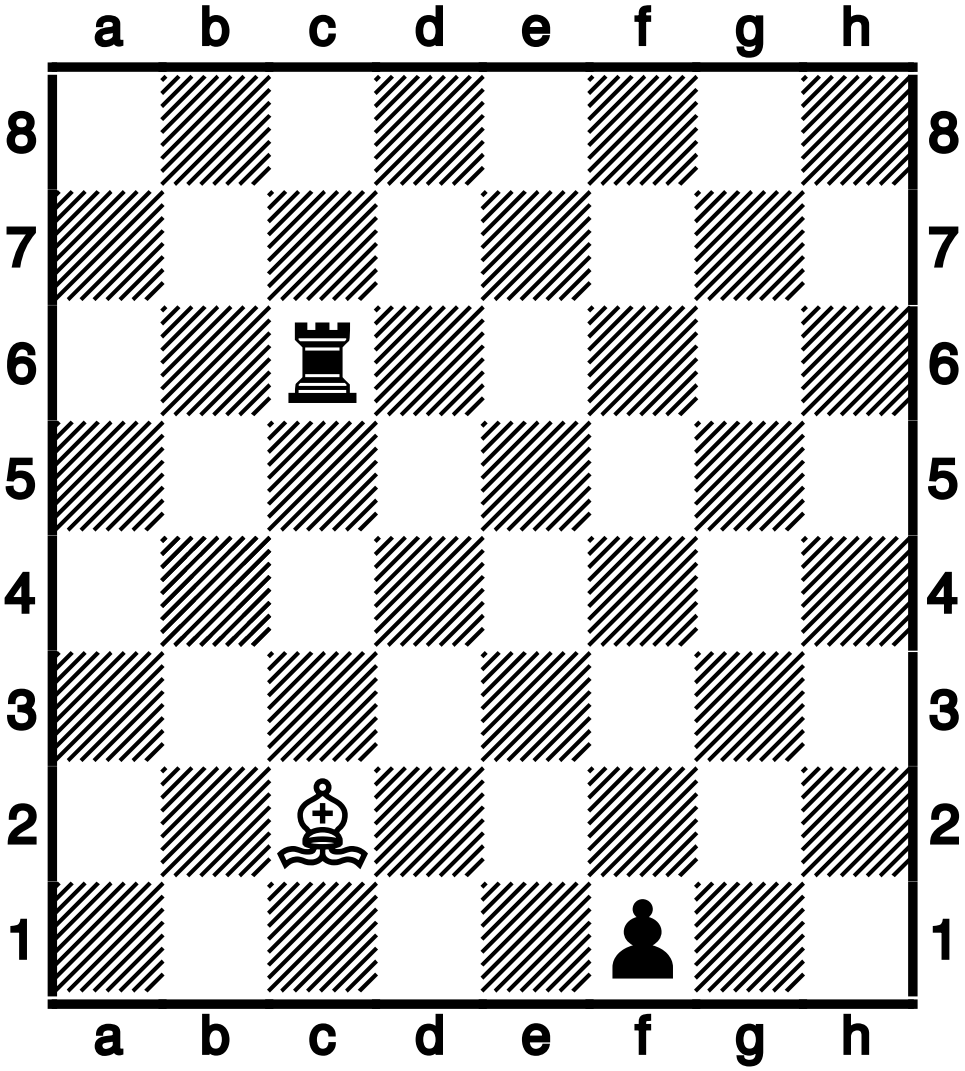

NOMBRE:_____

FECHA:_____

1. Rodea con un círculo el **alfil blanco** 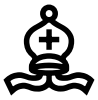

2. Señala con flechas por que **DIAGONALES** puede moverse el **alfil blanco**.

TABLERO 3

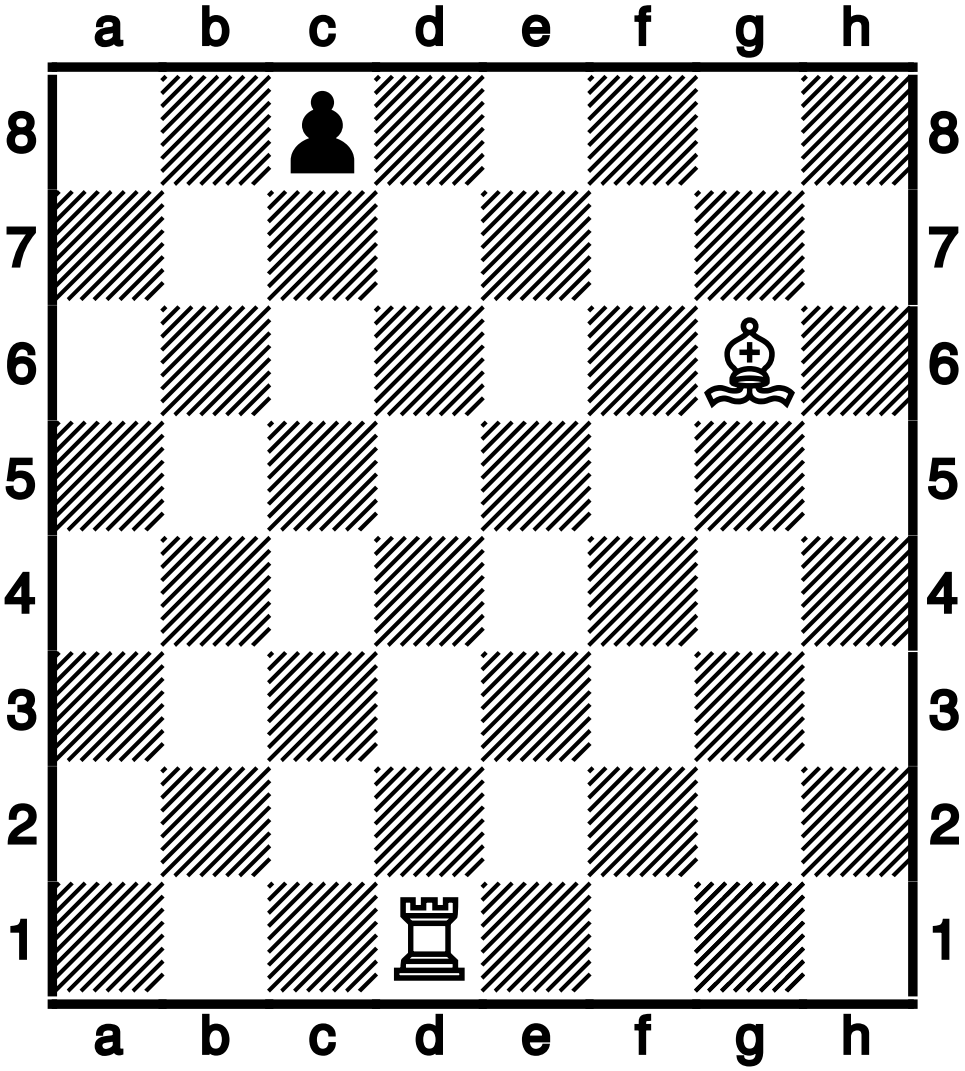