NOMBRE:_____

FECHA:_____

1.

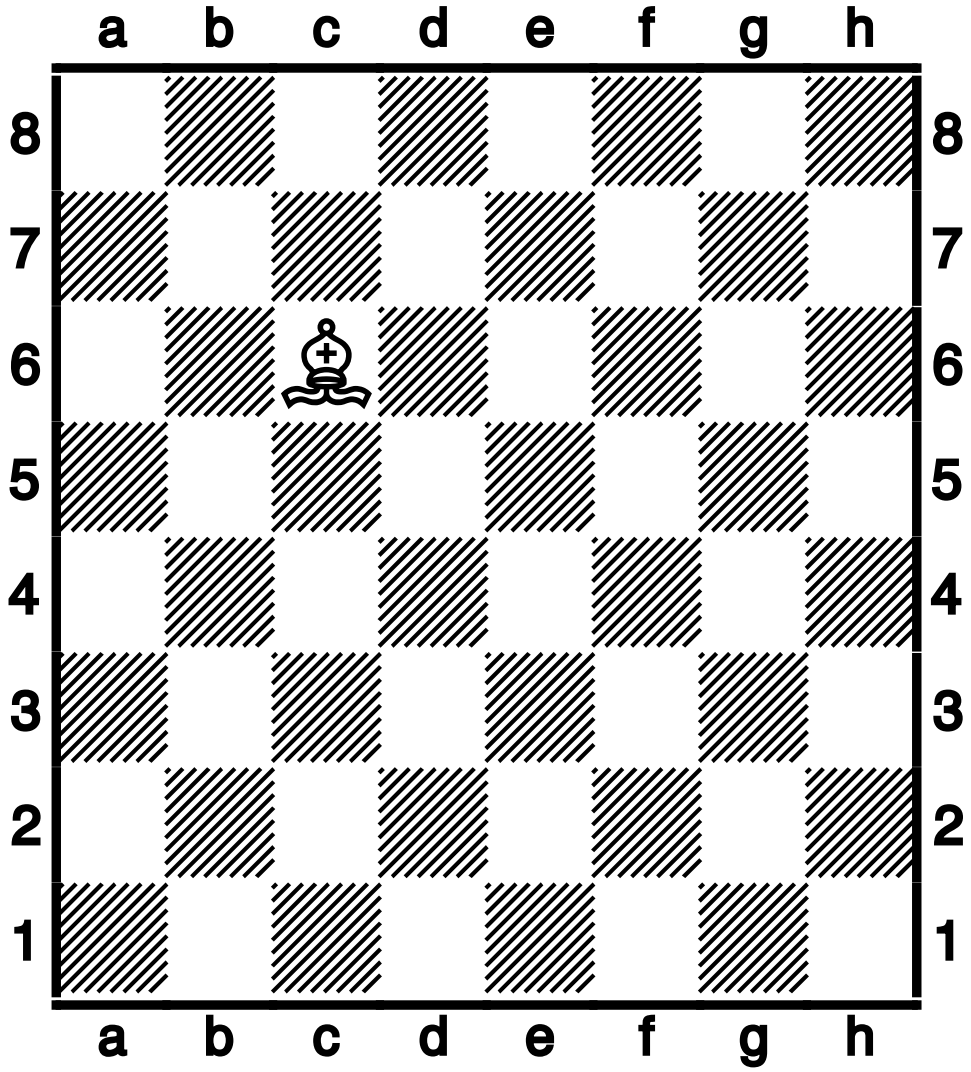

Rodea con un círculo el **alfil blanco**.
2. Señala con flechas por que **DIAGONALES** puede moverse el **alfil blanco**.
3. Escribe en que **posición** se encuentra el **alfil blanco** (coordenadas) _____

TABLERO 1

NOMBRE:_____

FECHA:_____

1.

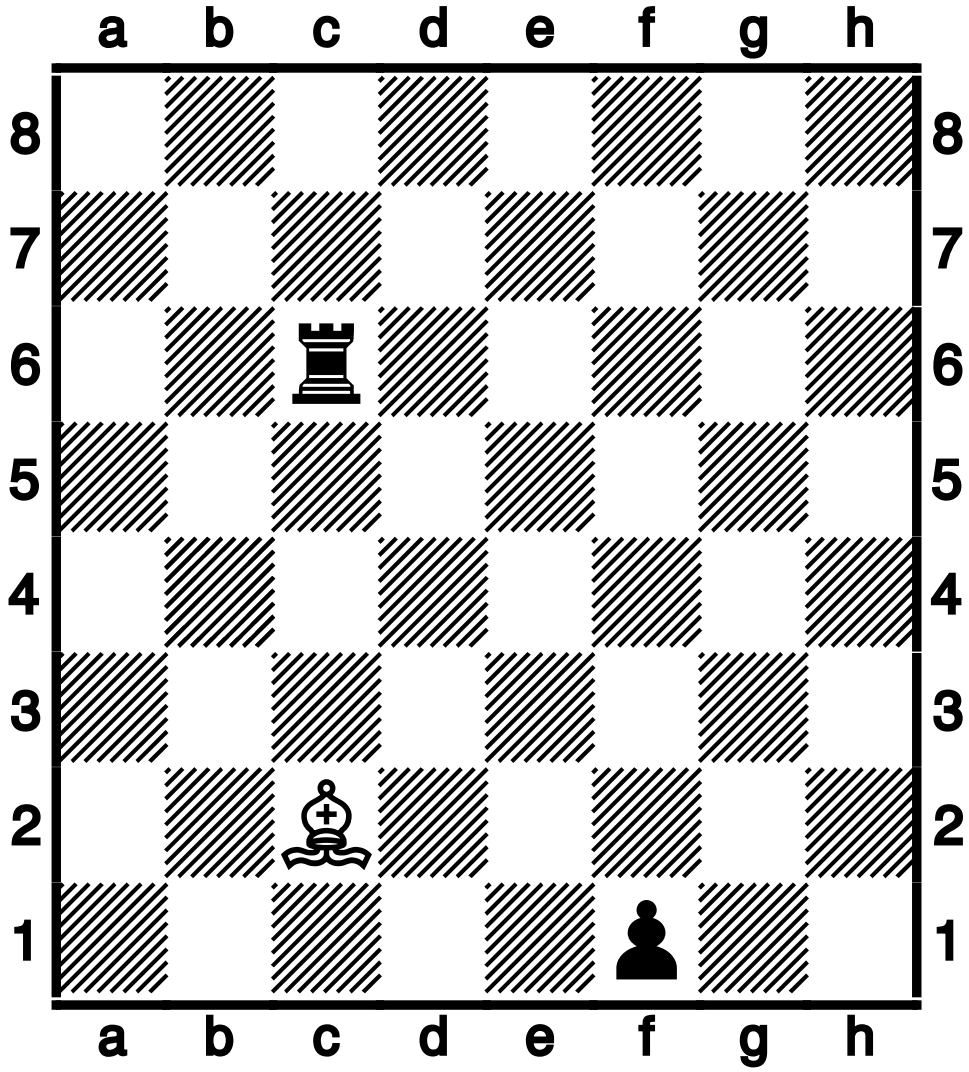

Rodea con un círculo el **alfil blanco**.
2. Señala con flechas por que **DIAGONALES** puede moverse el **alfil blanco**.
3. Escribe en que **posición** se encuentra el **alfil blanco** (coordenadas) _____

TABLERO 2

NOMBRE:_____

FECHA:_____

1.

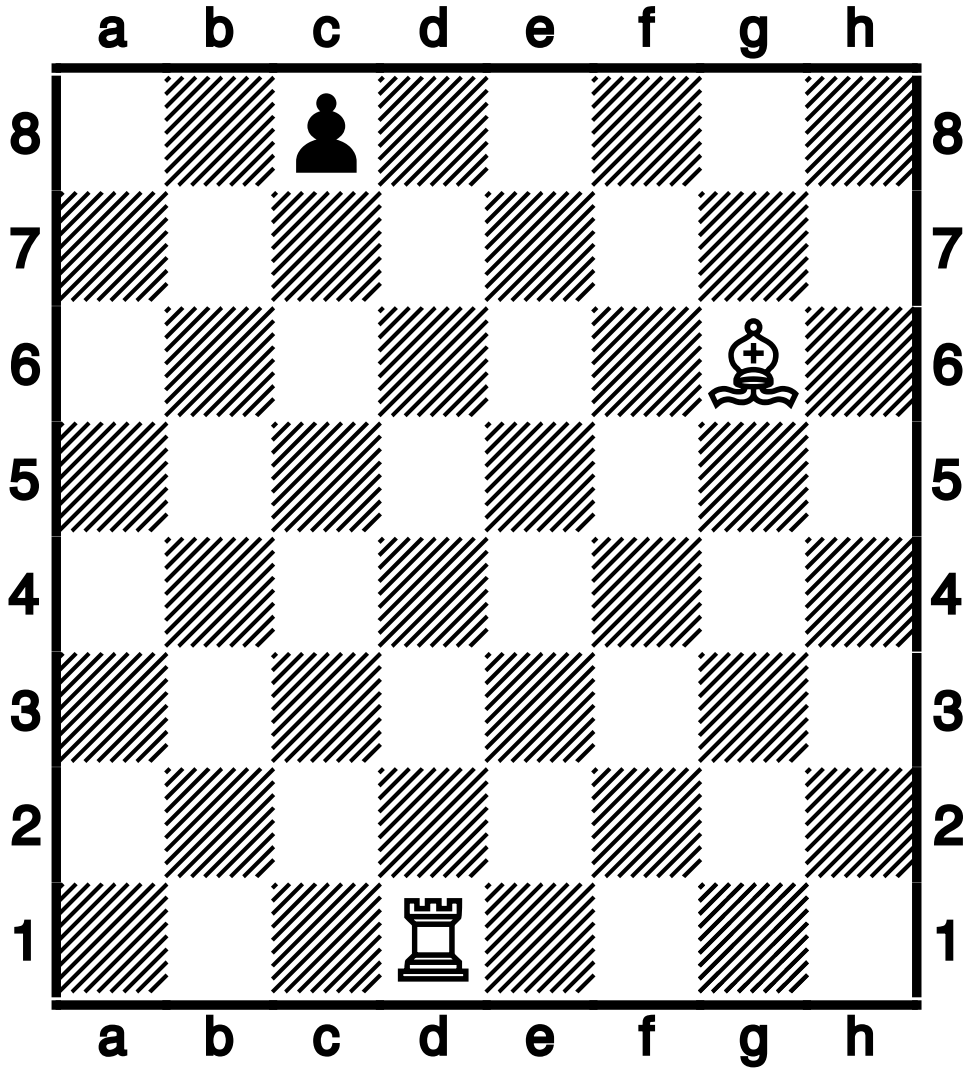

Rodea con un círculo el **alfil blanco**.
2. Señala con flechas por que **DIAGONALES** puede moverse el **alfil blanco**.
3. Escribe en que **posición** se encuentra el **alfil blanco** (coordenadas) _____

TABLERO 3

Ejercicio 14

NOMBRE:_____

FECHA:_____

1.

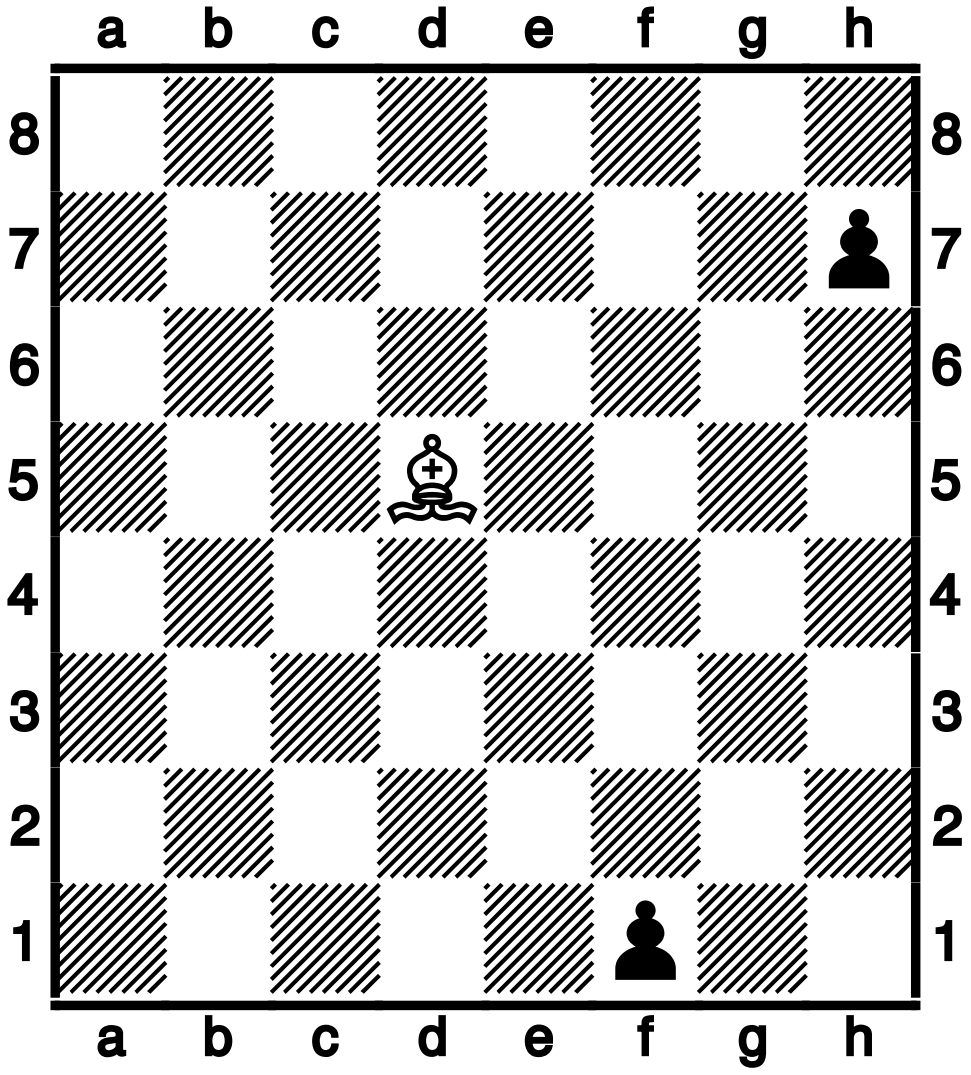

Rodea con un círculo el **alfil blanco**.
2. Señala con flechas por que **DIAGONALES** puede moverse el **alfil blanco**.
3. Escribe en que **posición** se encuentra el **alfil blanco** (coordenadas) _____

TABLERO 4