NOMBRE:_____

FECHA:_____

1. Rodea con un círculo la **torre blanca** 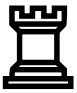

2. Señala con flechas las **FILAS O COLUMNAS** por donde puede moverse
3. Escribe en que posición se encuentra la **torre blanca** (coordenada) _____

TABLERO 1

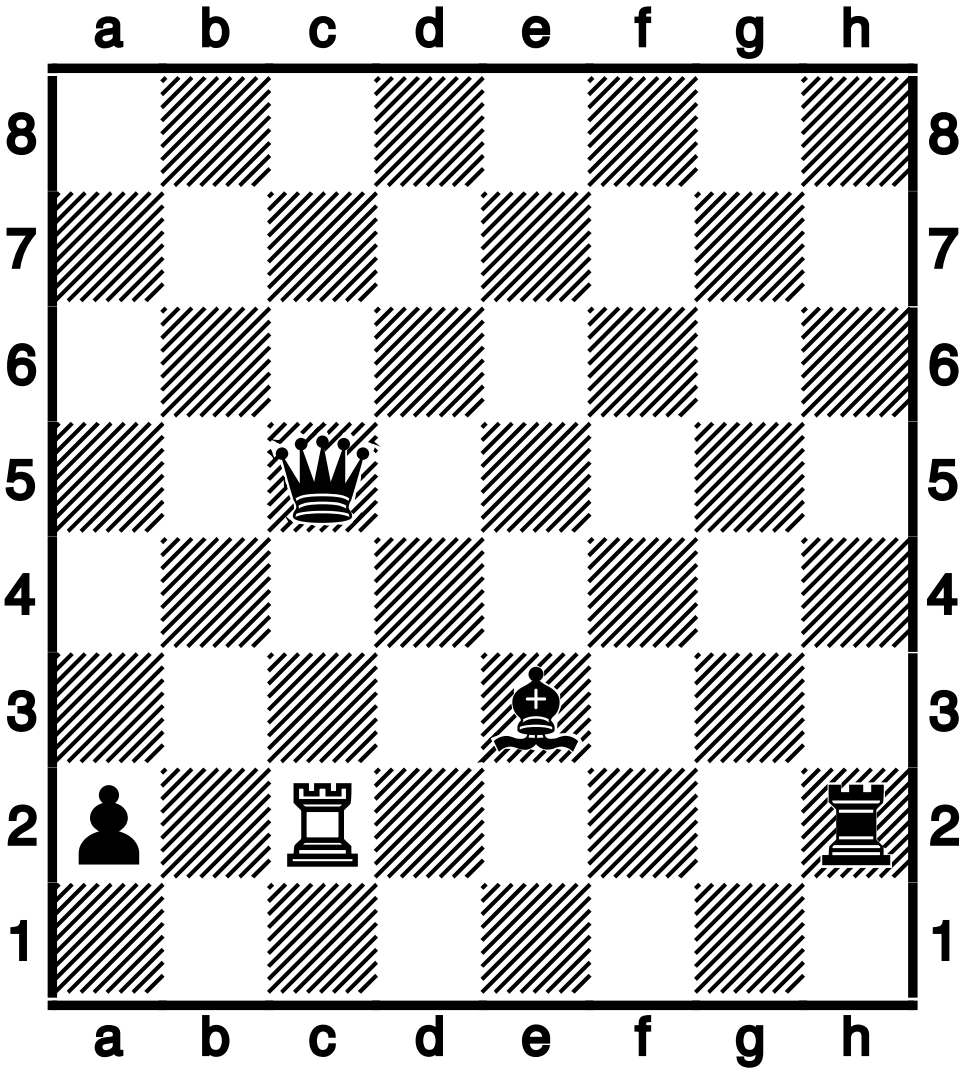

NOMBRE:_____

FECHA:_____

1. Rodea con un círculo la **torre blanca** 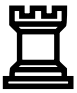

2. Señala con flechas las **FILAS O COLUMNAS** por donde puede moverse
3. Escribe en que posición se encuentra la **torre blanca** (coordenada) _____

TABLERO 2

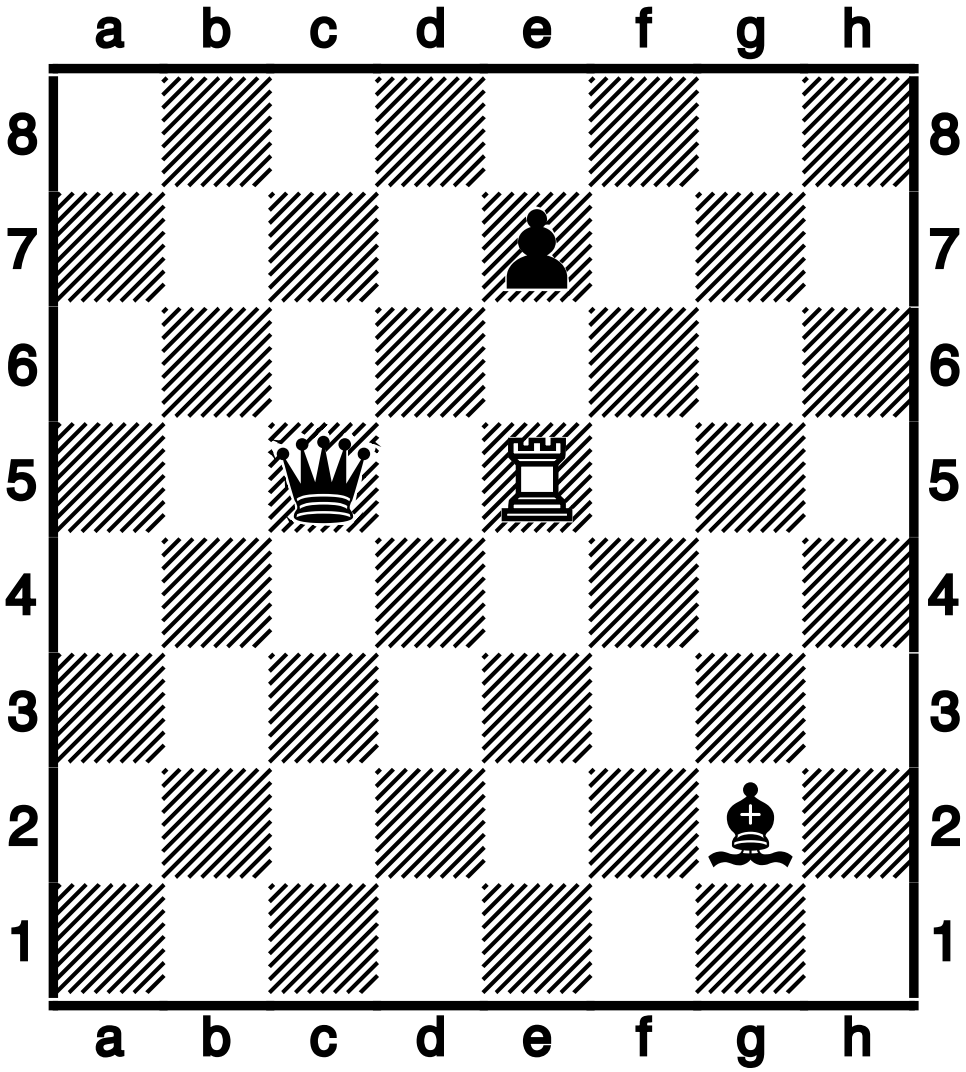

NOMBRE:_____

FECHA:_____

1. Rodea con un círculo la **torre blanca** 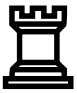
2. Señala con flechas las **FILAS O COLUMNAS** por donde puede moverse
3. Escribe en que posición se encuentra la **torre blanca** (coordenada) _____

TABLERO 3

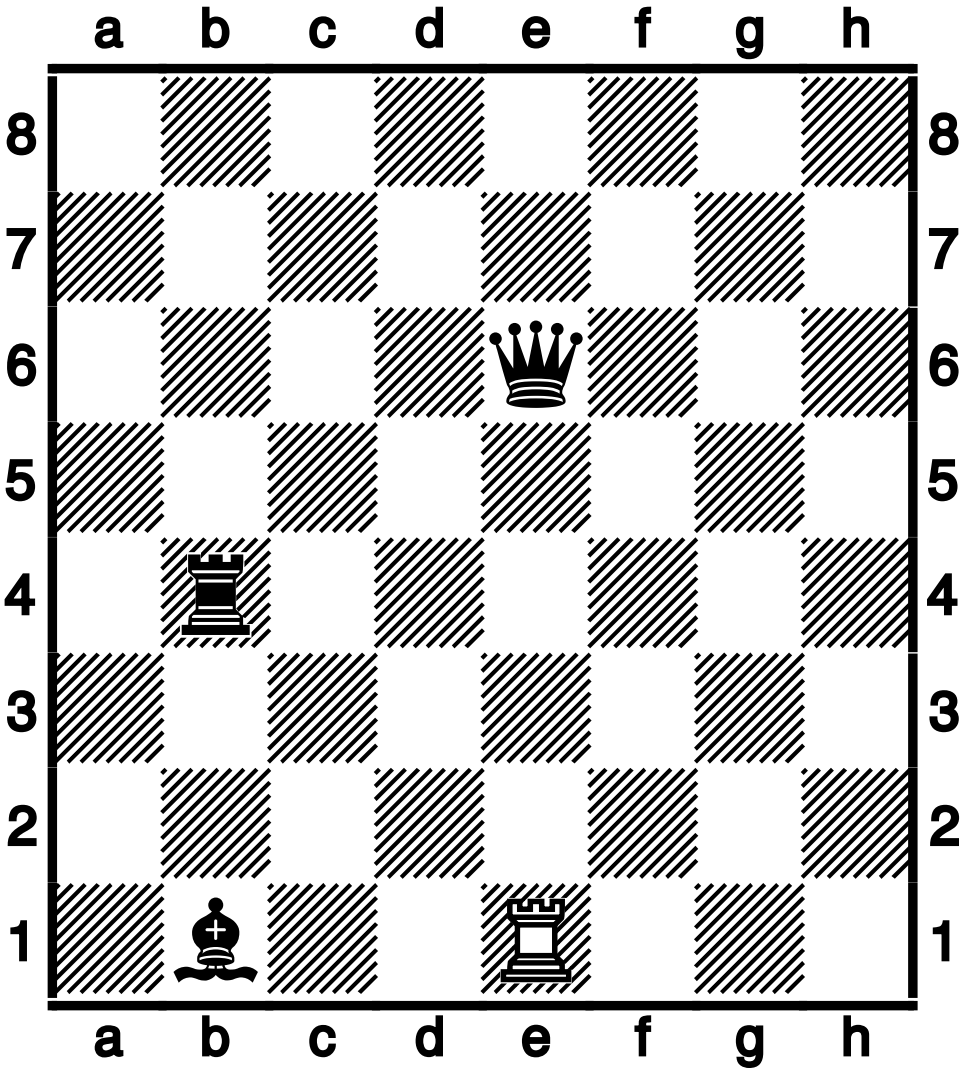

NOMBRE:_____

FECHA:_____

1. Rodea con un círculo la **torre blanca** 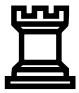

2. Señala con flechas las **FILAS O COLUMNAS** por donde puede moverse
3. Escribe en que posición se encuentra la **torre blanca** (coordenada) _____

TABLERO 4

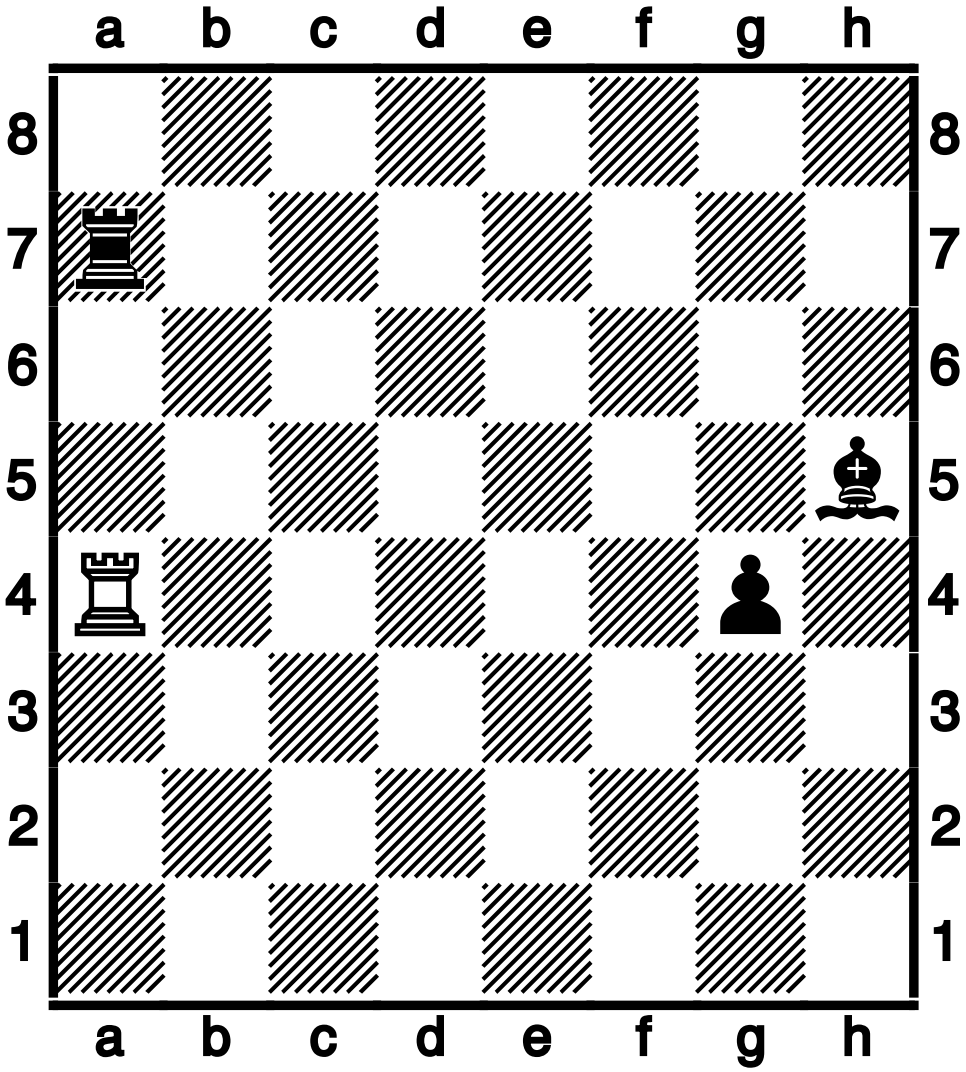