NOMBRE:_____

FECHA:_____

1. Rodea con un círculo la **torre blanca** 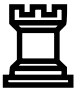

2. Une con una flecha (línea recta) la torre 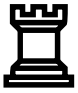 del tablero con la dama 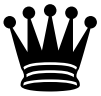

TABLERO 1

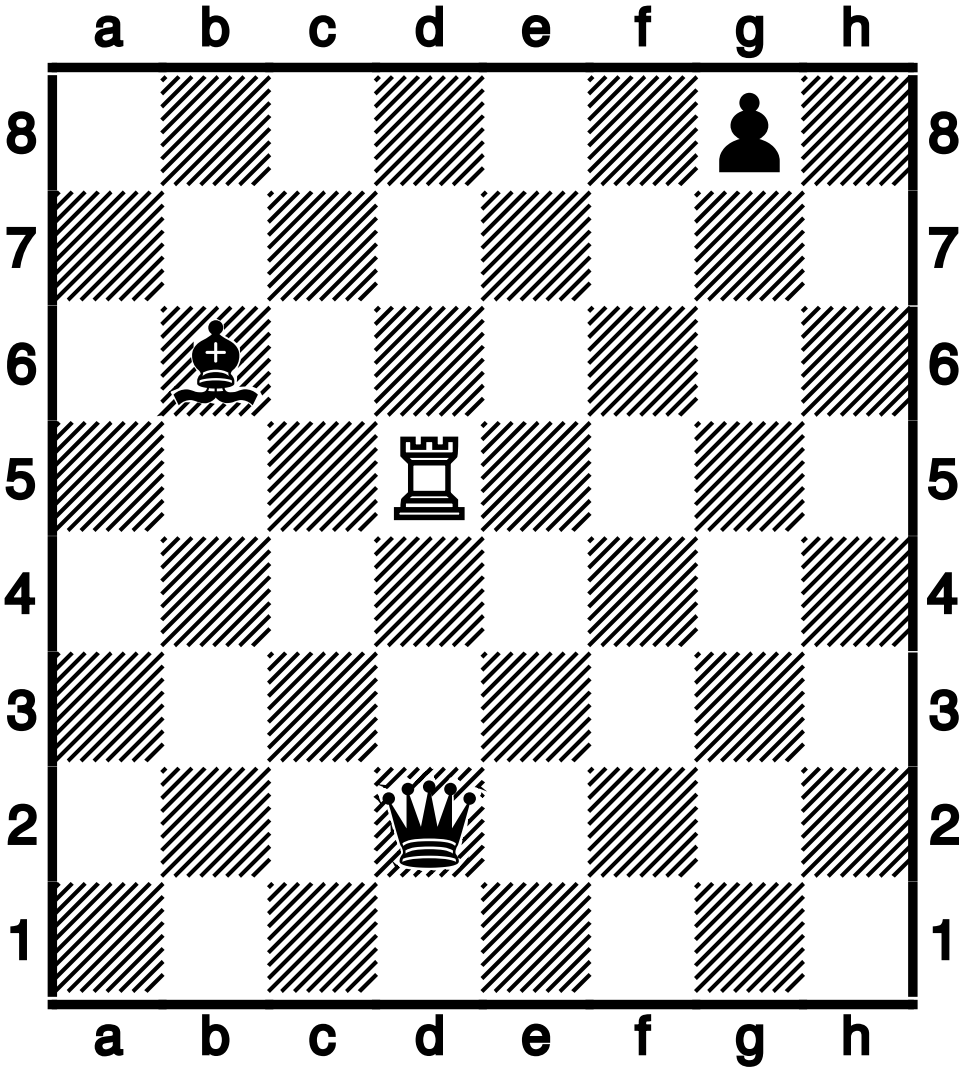

NOMBRE:_____

FECHA:_____

1. Rodea con un círculo la **torre blanca** 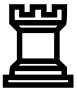

2. Une con una flecha (línea recta) la torre 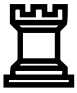 del tablero con el peón 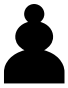

TABLERO 2

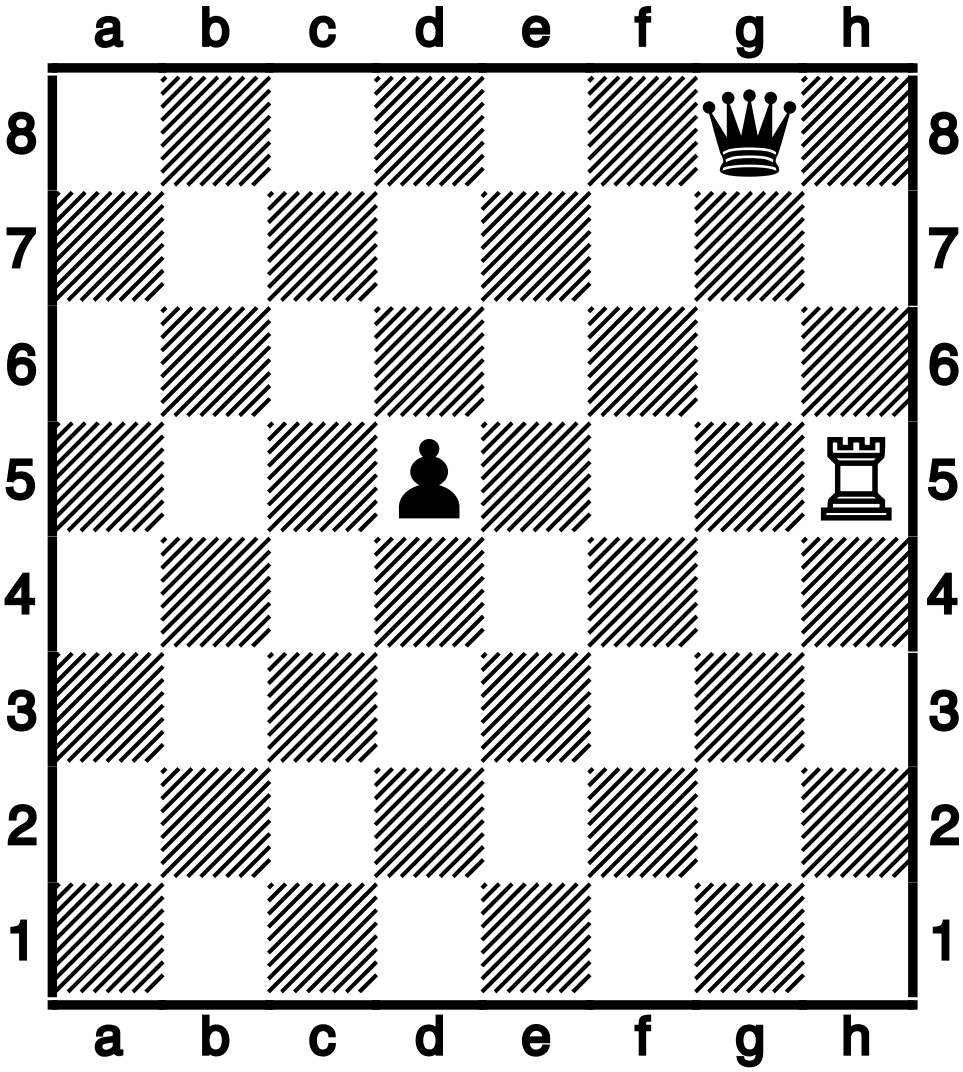

NOMBRE:_____

FECHA:_____

1. Rodea con un círculo la **torre blanca** 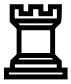

2. Une con una flecha (línea recta) la torre 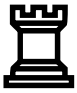 del tablero con el peón 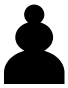 y la dama 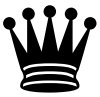

TABLERO 3

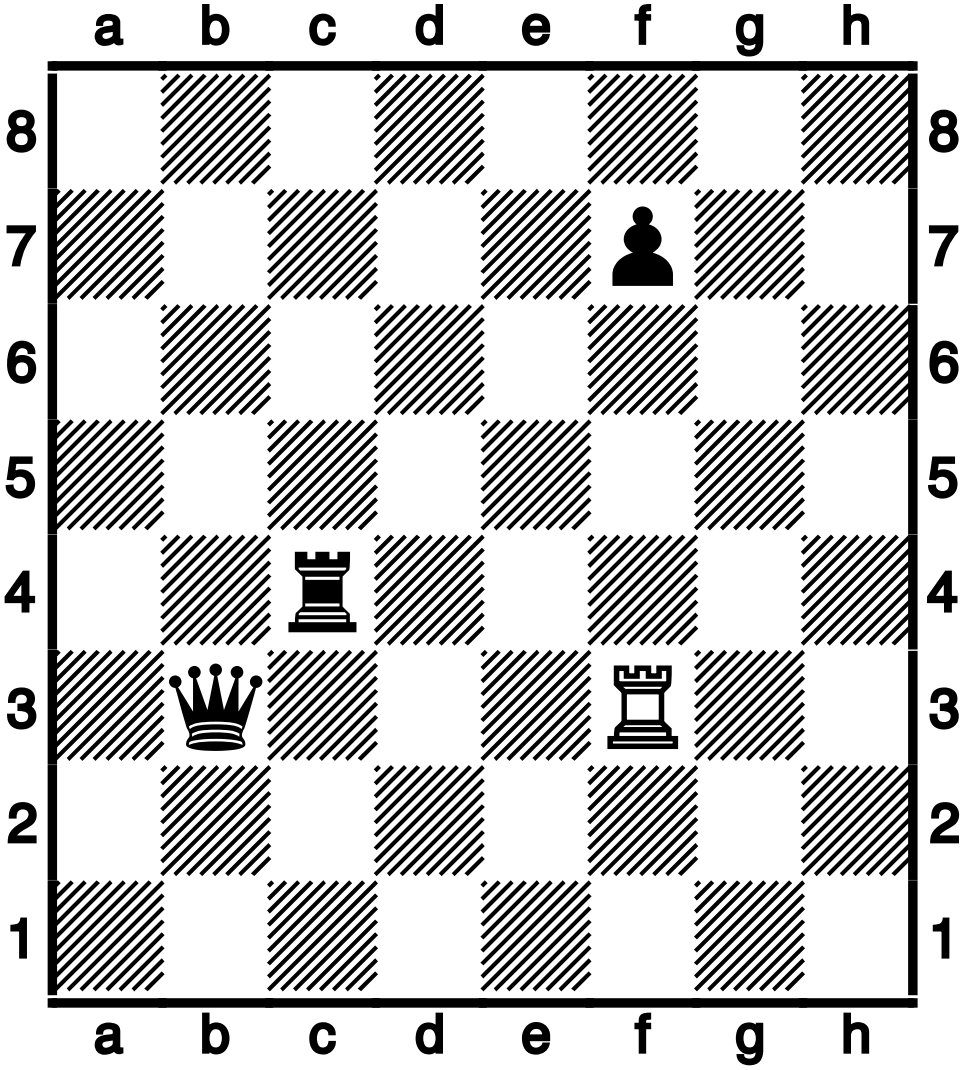

NOMBRE:_____

FECHA:_____

1. Rodea con un círculo la **torre blanca** 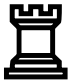

2. Une con una flecha (línea recta) la torre 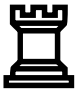 del tablero con el peón 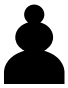 y la torre negra 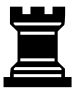

TABLERO 4

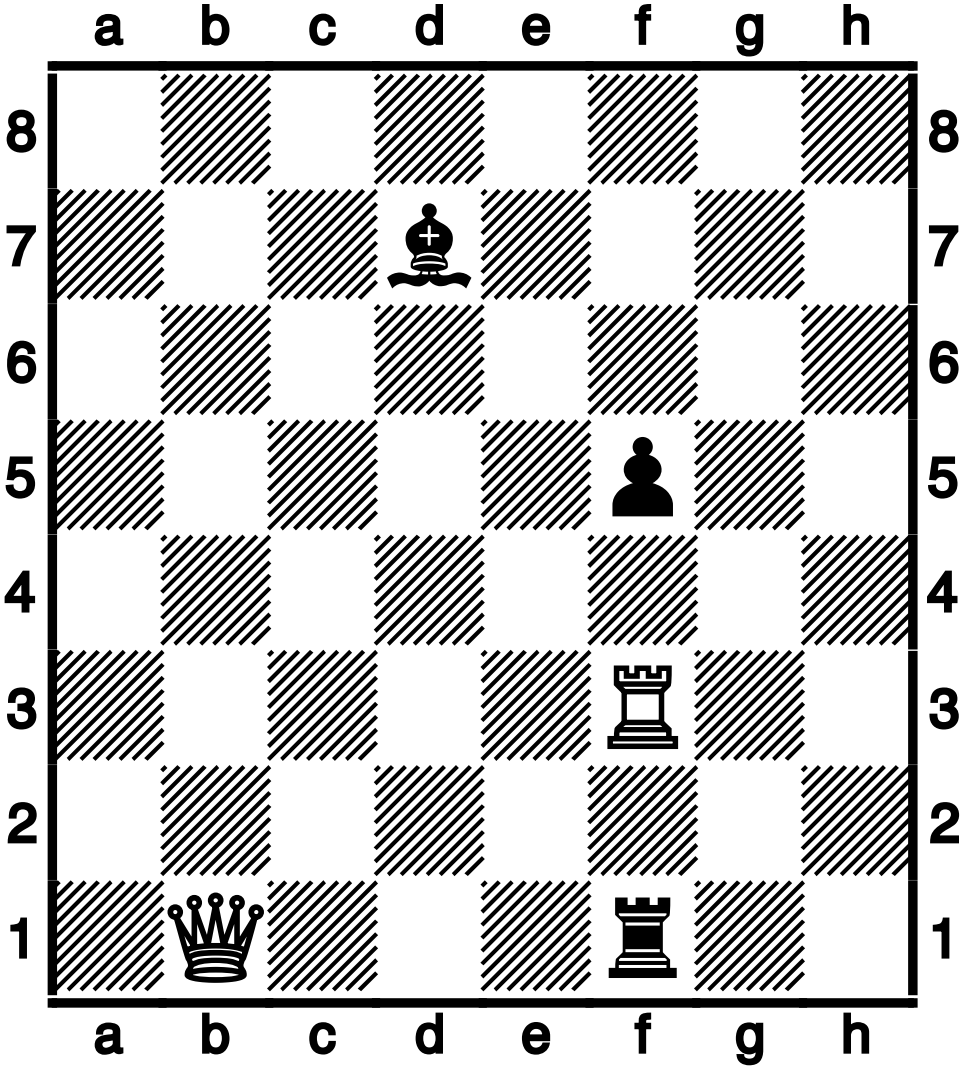