Ejercicio 12

NOMBRE:_____

FECHA:_____

1.

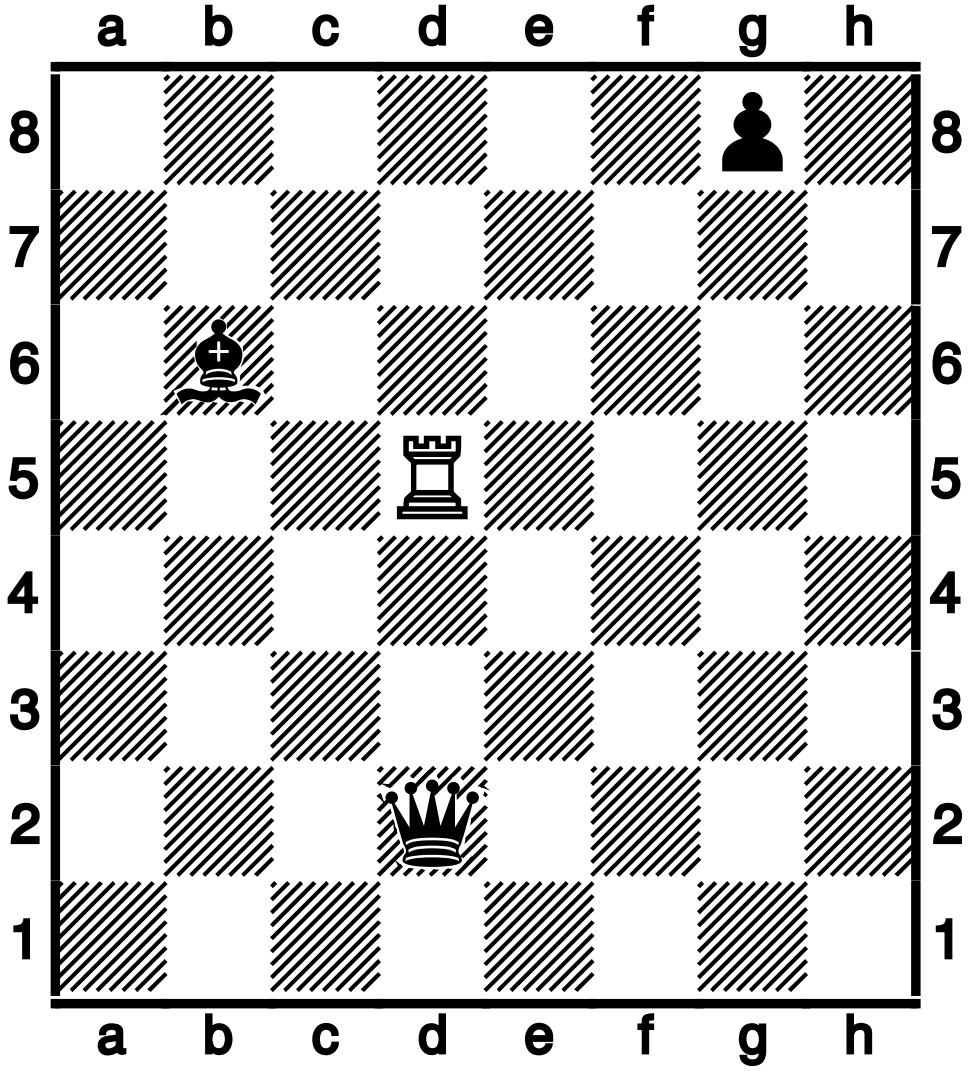

Rodea con un círculo la **torre blanca**.
2. Indica con flechas por que **FILAS O COLUMNAS** puede moverse la torre blanca**.**
3. Rodea con un círculo las piezas que **captura** a su paso.

TABLERO 1

NOMBRE:_____

FECHA:_____

1.

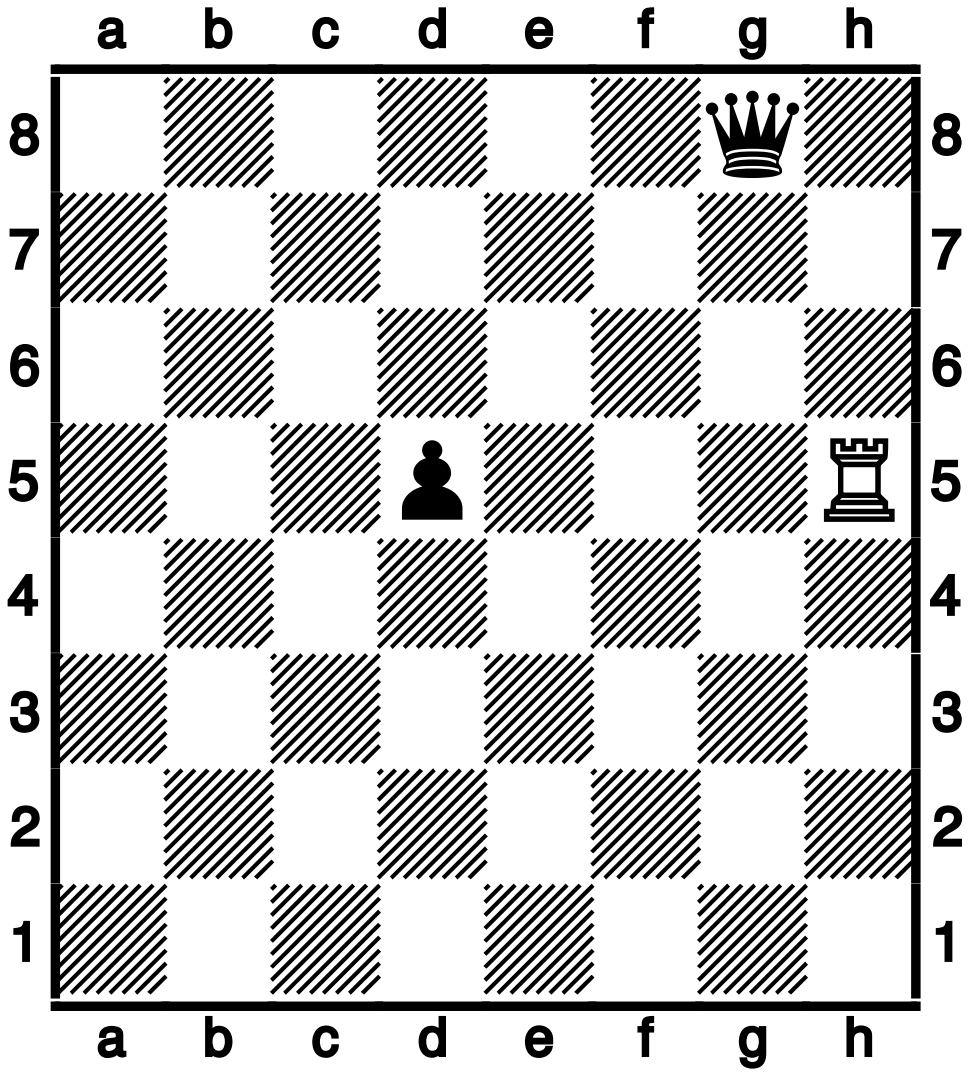

Rodea con un círculo la **torre blanca**.
2. Indica con flechas por que **FILAS O COLUMNAS** puede moverse la torre blanca**.**
3. Rodea con un círculo las piezas que **captura** a su paso.

TABLERO 2

NOMBRE:_____

FECHA:_____

1.

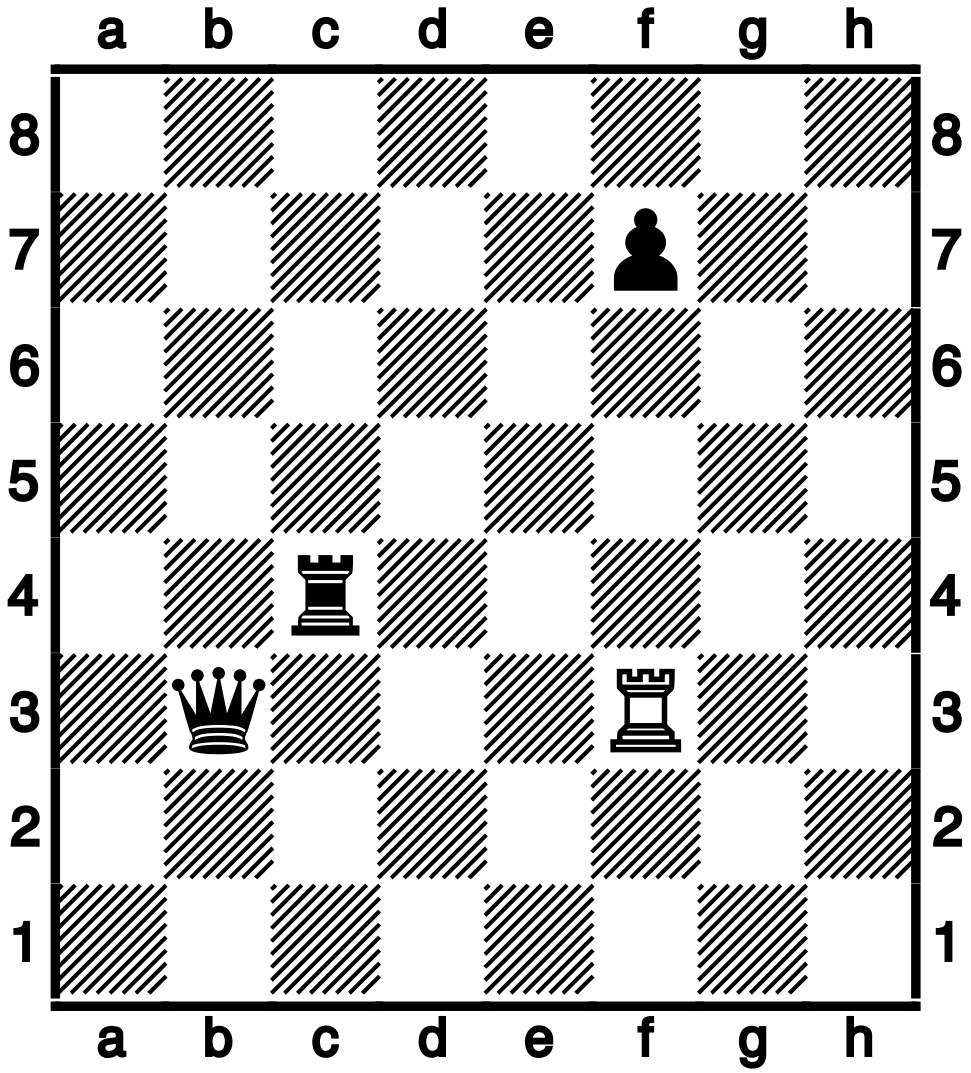

Rodea con un círculo la **torre blanca**.
2. Indica con flechas por que **FILAS O COLUMNAS** puede moverse la torre blanca**.**
3. Rodea con un círculo las piezas que **captura** a su paso.

TABLERO 3

NOMBRE:_____

FECHA:_____

1.

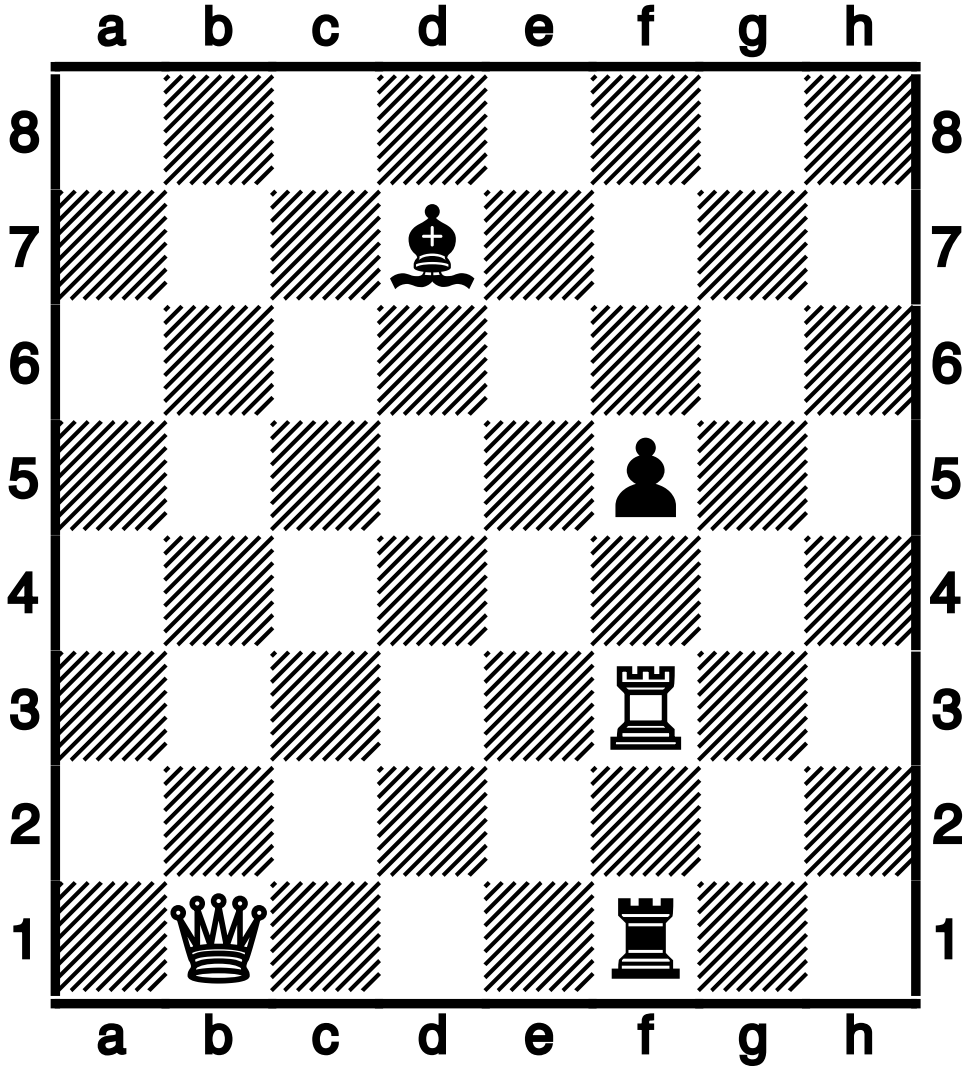

Rodea con un círculo la **torre blanca**.
2. Indica con flechas por que **FILAS O COLUMNAS** puede moverse la torre blanca**.**
3. Rodea con un círculo las piezas que **captura** a su paso.

TABLERO 4